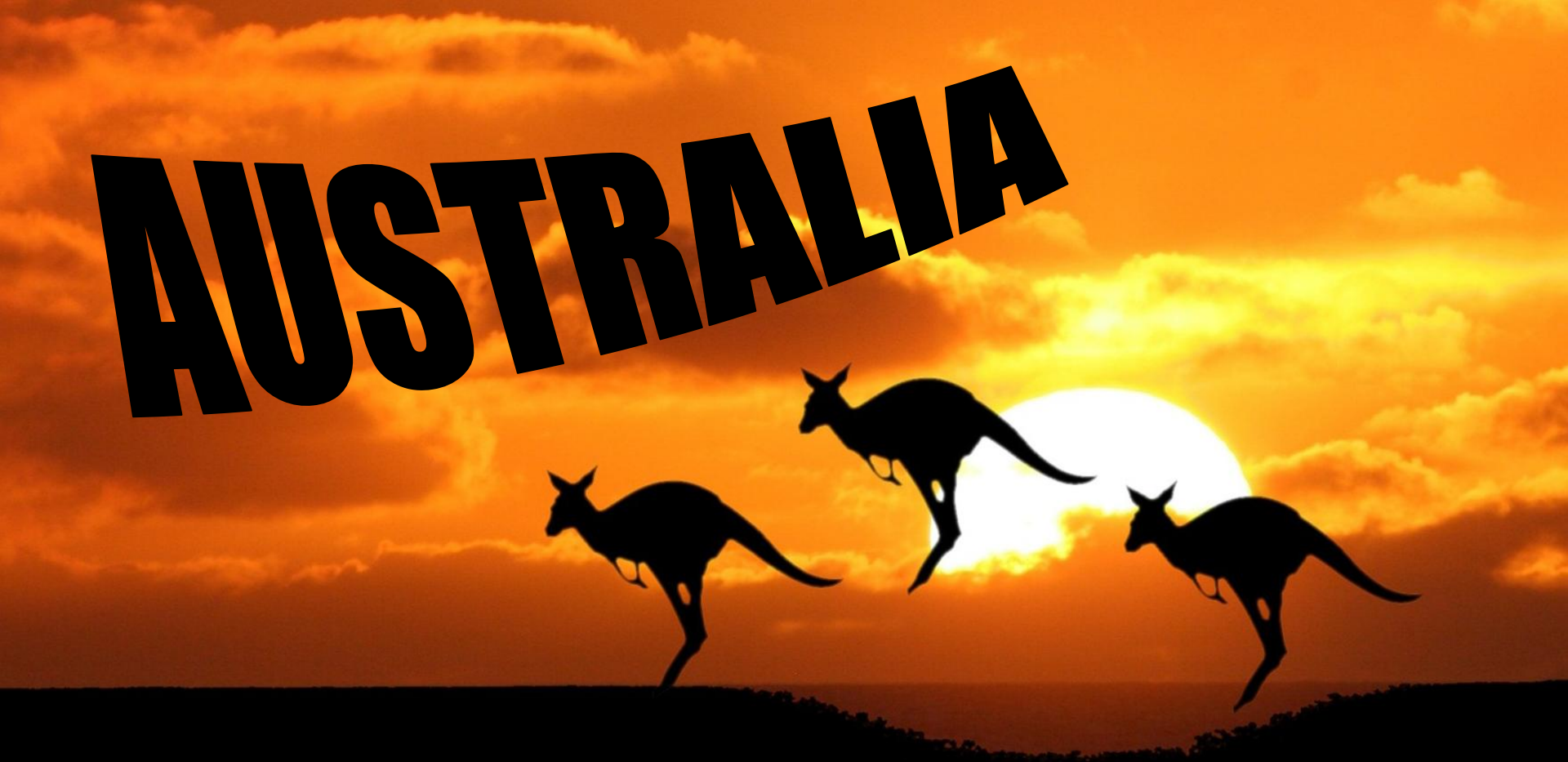

Konkurs dla dociekliwych

Pytanie 1

A

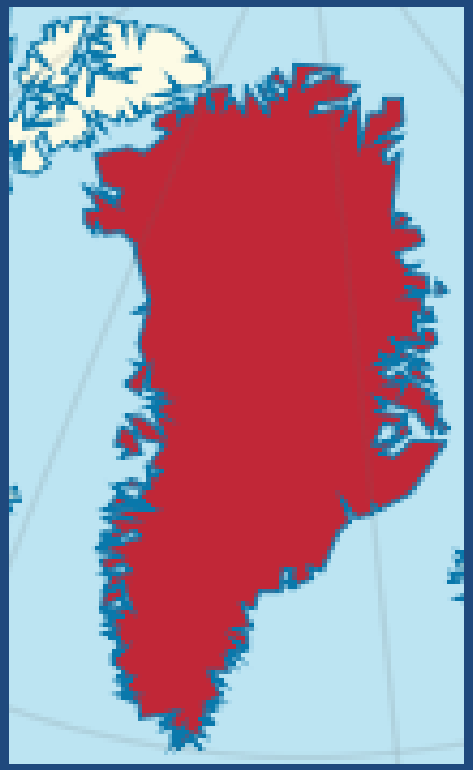

B

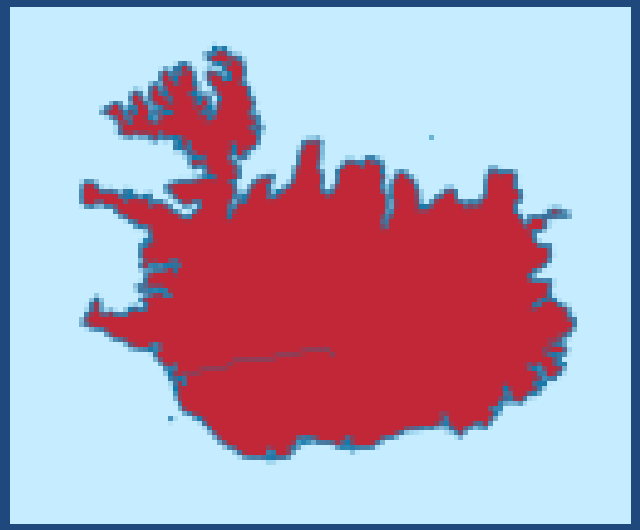

C

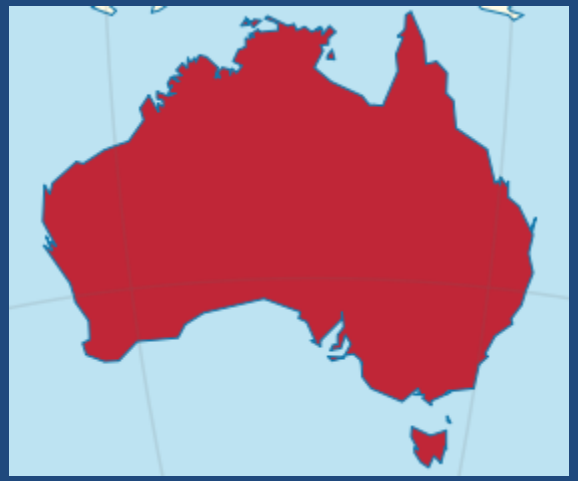

Która z widocznych map pokazuje Australię?

Pytanie 1

A

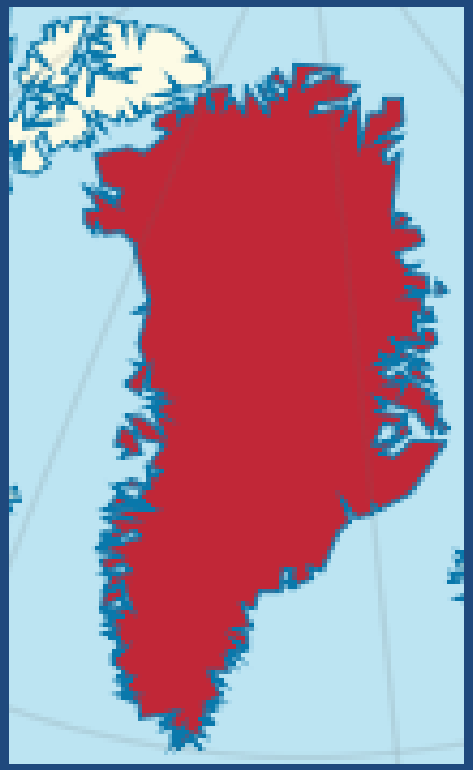

B

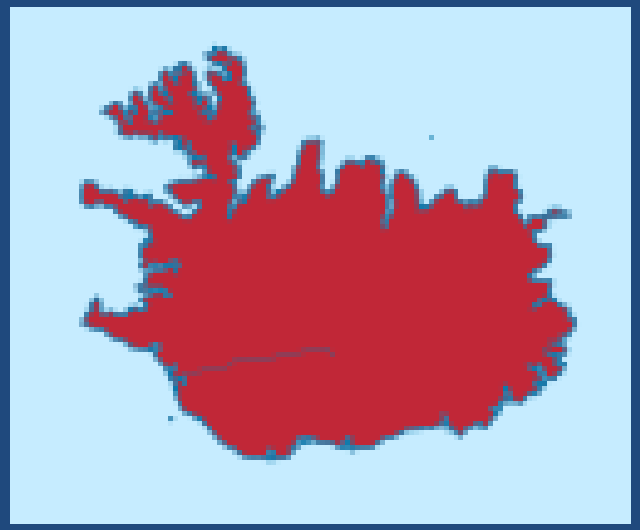

C

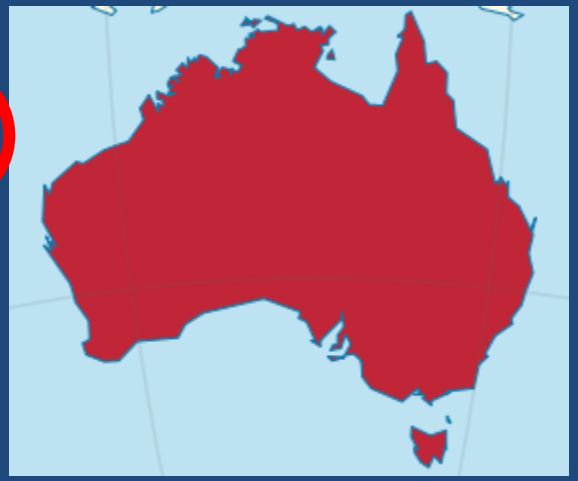

Która z widocznych map pokazuje Australię?

Pytanie 2

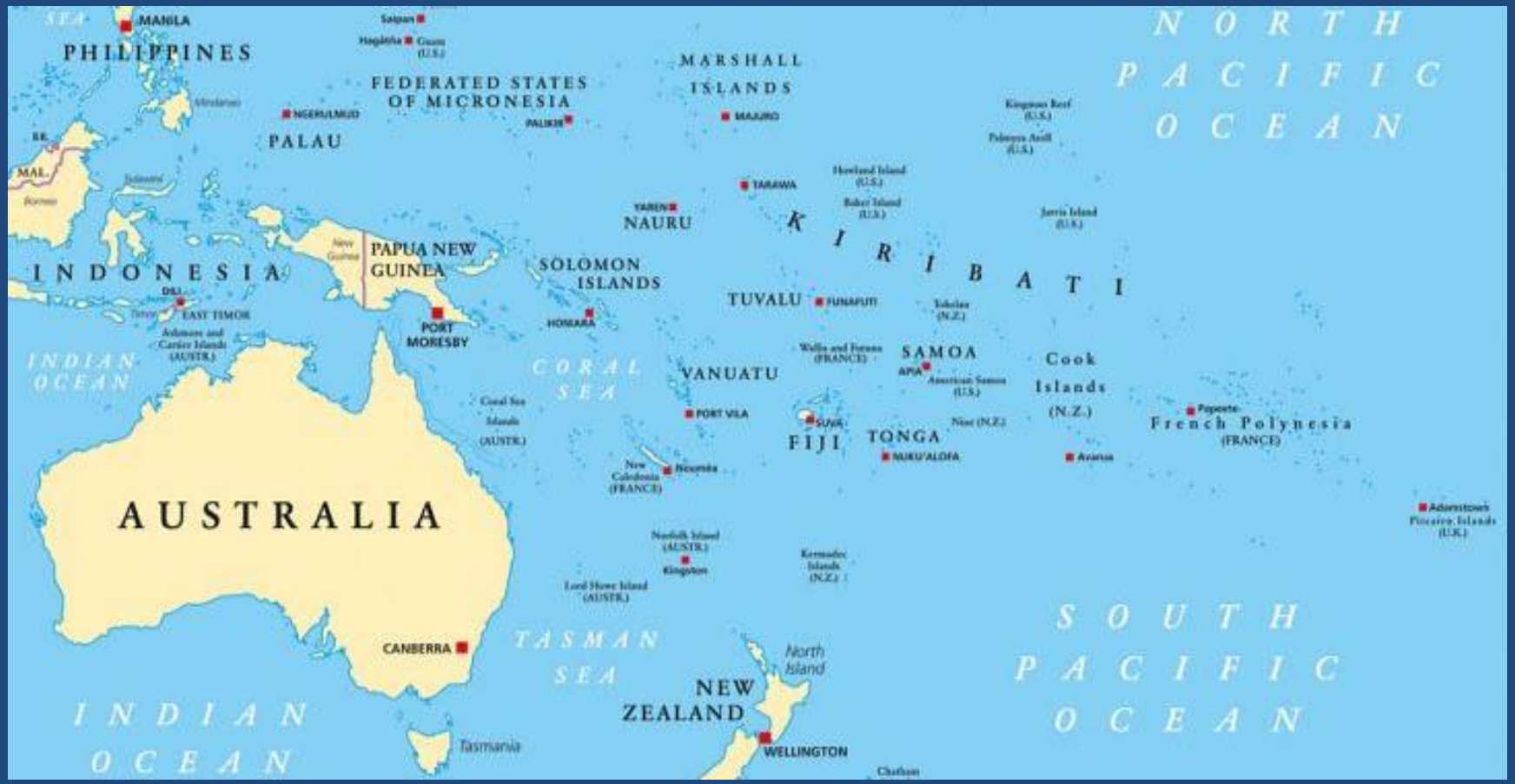

Podaj nazwy trzech wielkich archipelagów wchodzących w skład Oceanii.

Pytanie 2

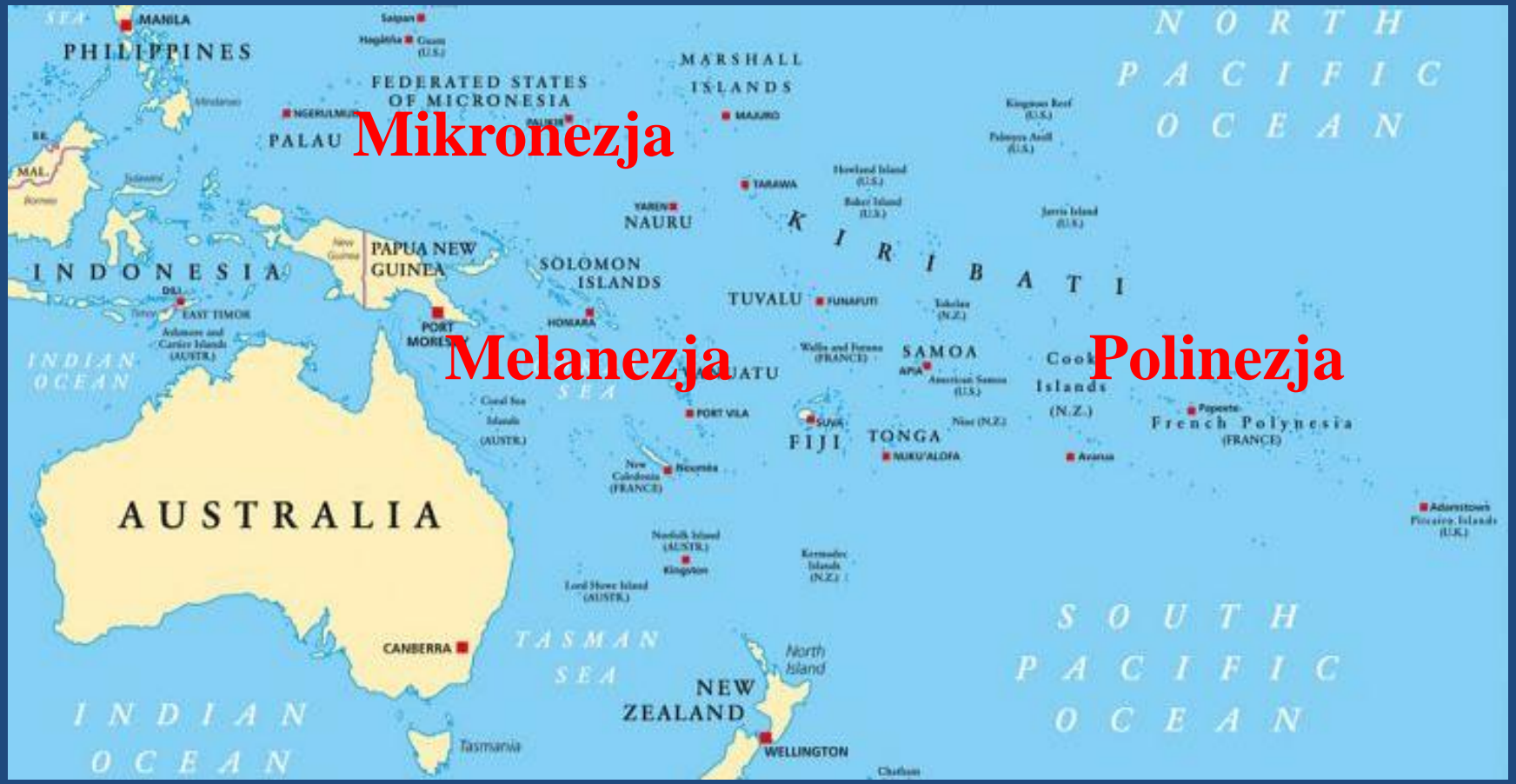

Podaj nazwy trzech wielkich archipelagów wchodzących w skład Oceanii.

Pytanie 3

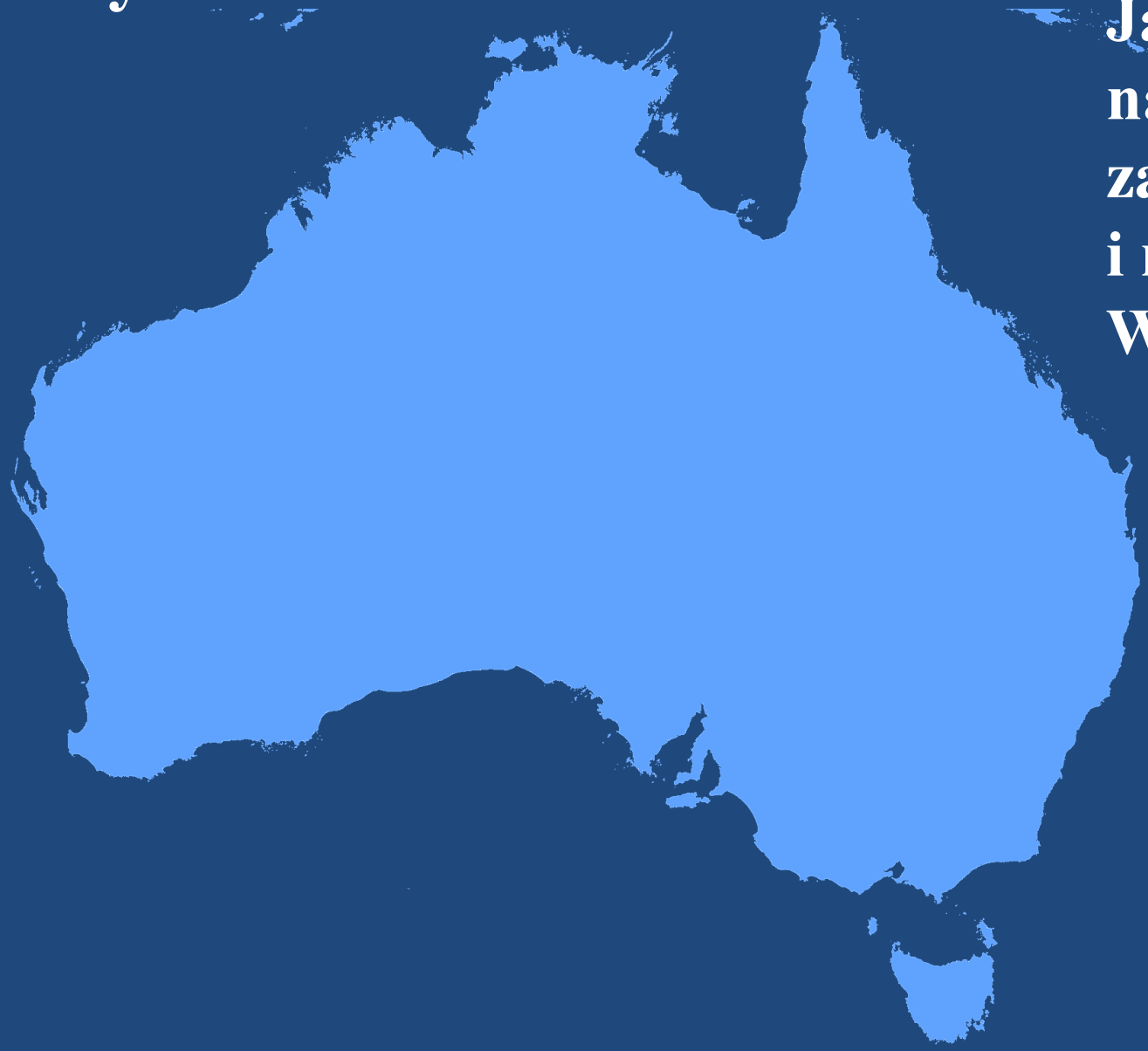

Jak się nazywa największa zatoka Australii i największa wyspa? Wskaż je na mapie.

Pytanie 3

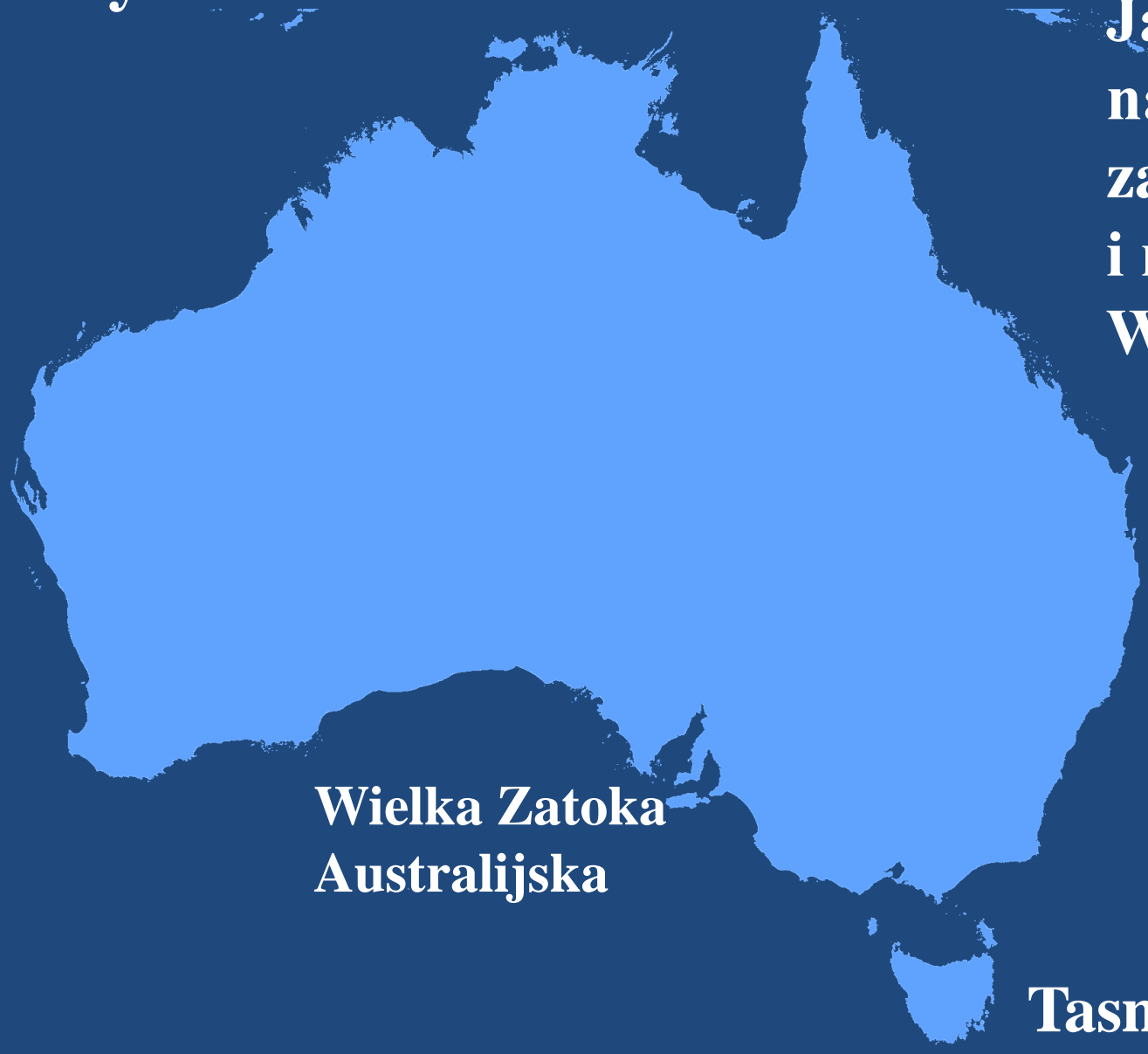

Jak się nazywa największa zatoka Australii i największa wyspa? Wskaż je na mapie.

Pytanie 4

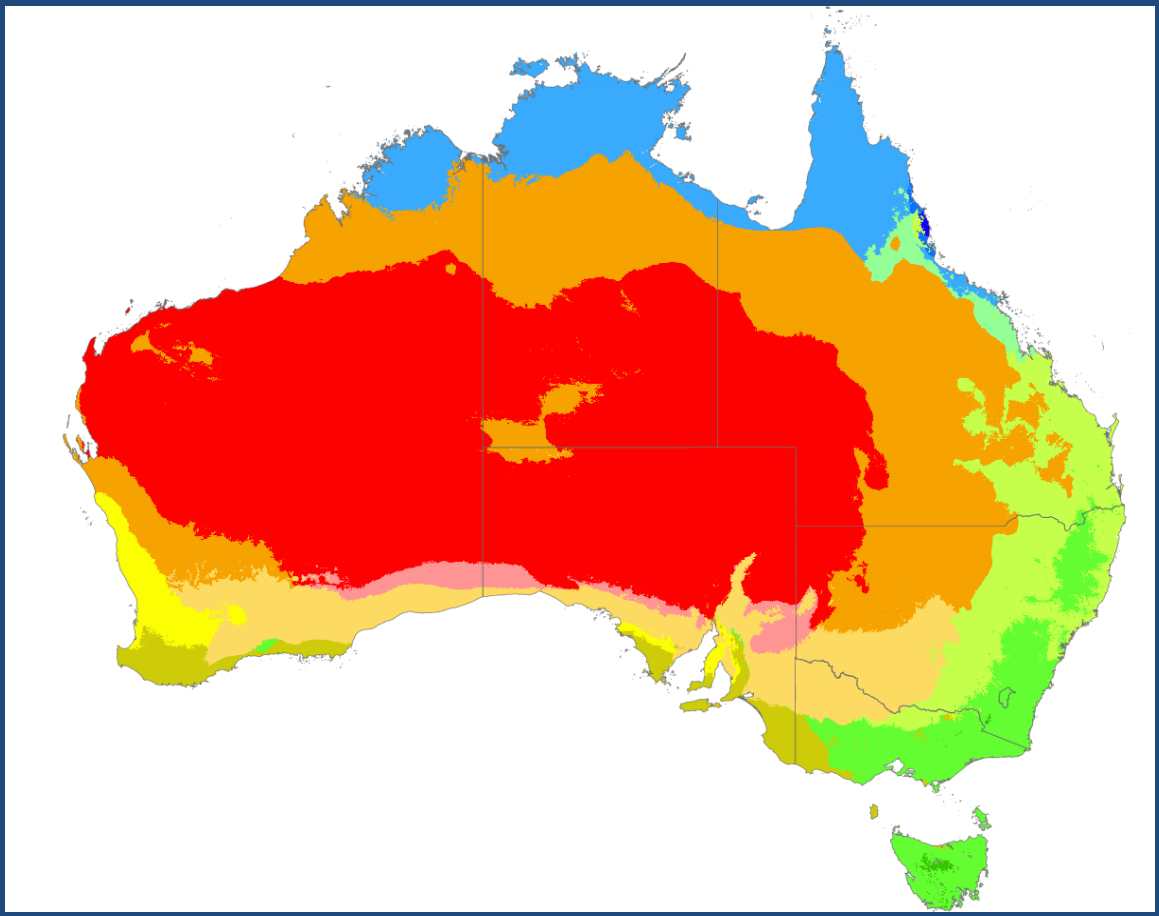

Najwyższa w Australii temperatura zanotowana w 1889 roku to 53, 1 st. C. Jak myślisz, w którym miesiącu miało to miejsce?

Pytanie 4

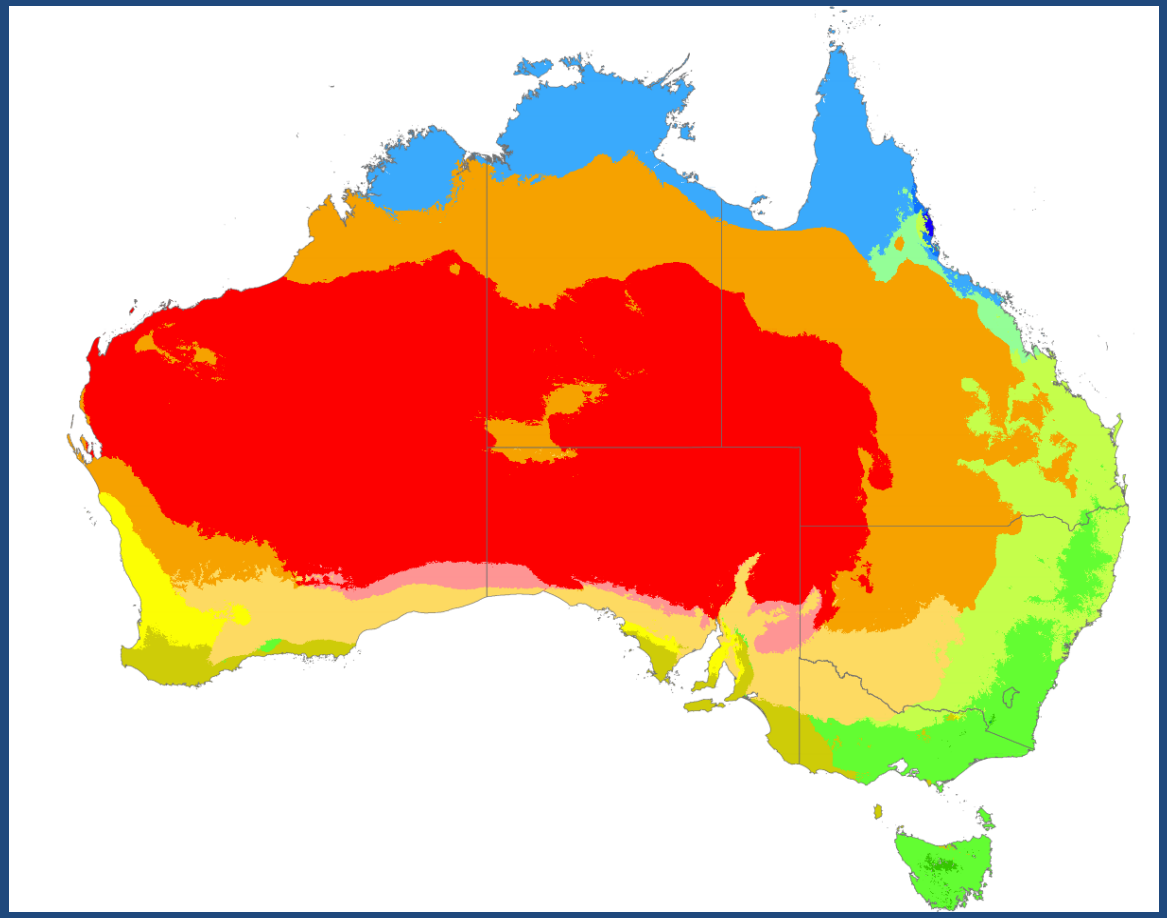

W styczniu

Najwyższa w Australii temperatura zanotowana w 1889 roku to 53, 1 st. C. Jak myślisz, w którym miesiącu miało to miejsce?

Pytanie 5

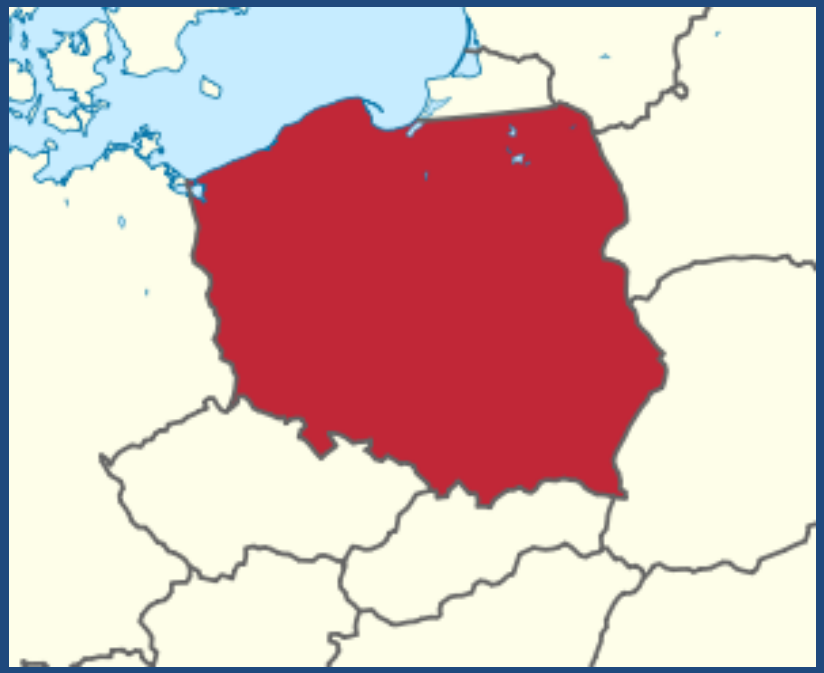

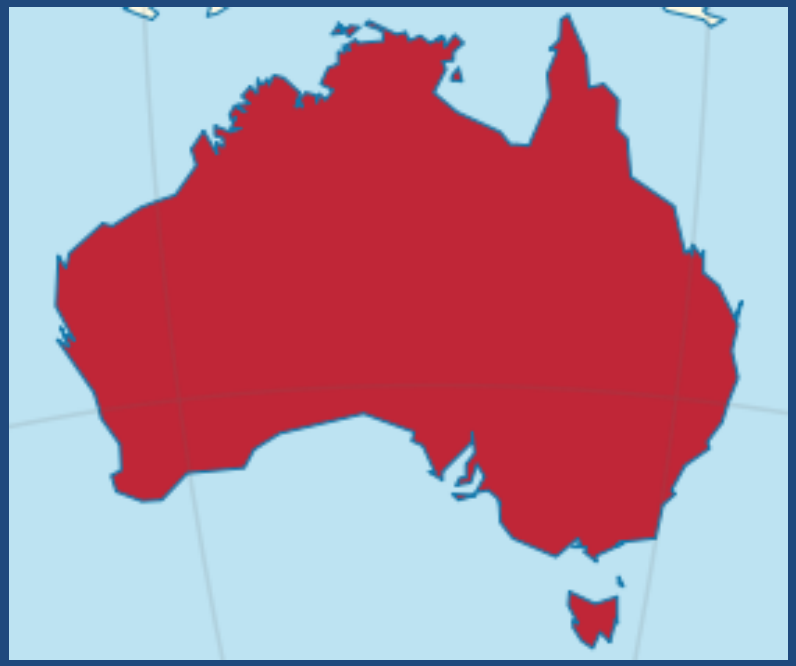

Który kraj posiada większą liczbę ludności Australia czy Polska?

Pow. 312 696 km kw.

Pow. 7 687 000 km kw.

Pytanie 5

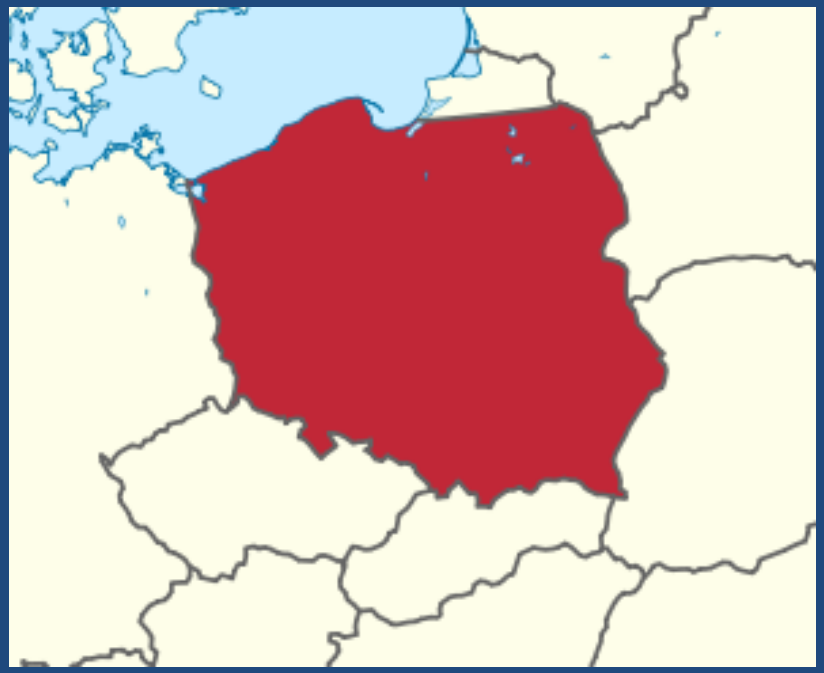

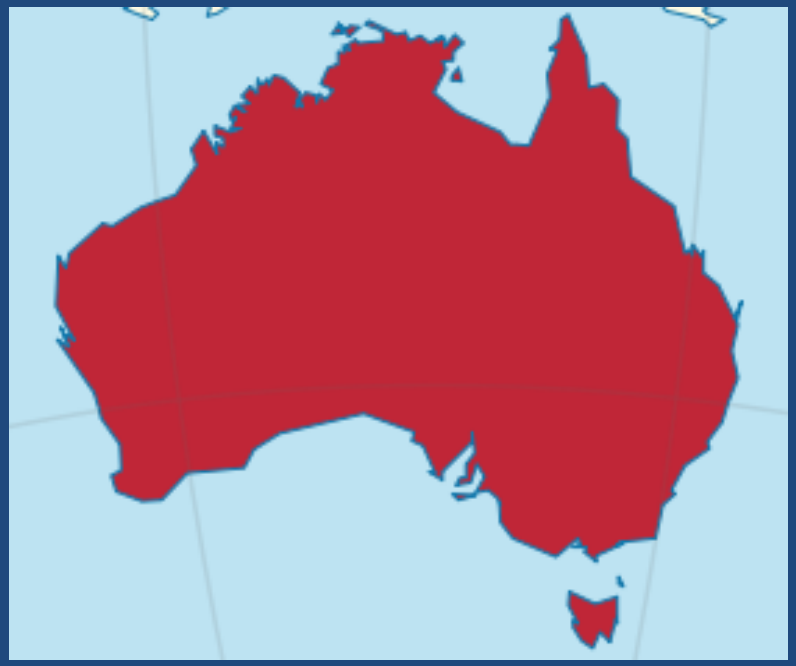

Który kraj posiada większą liczbę ludności Australia czy Polska?

Pow. 312 696 km kw.

Ok. 38 000 000

Pow. 7 687 000 km kw.

Ok. 25 000 000

Pytanie 6

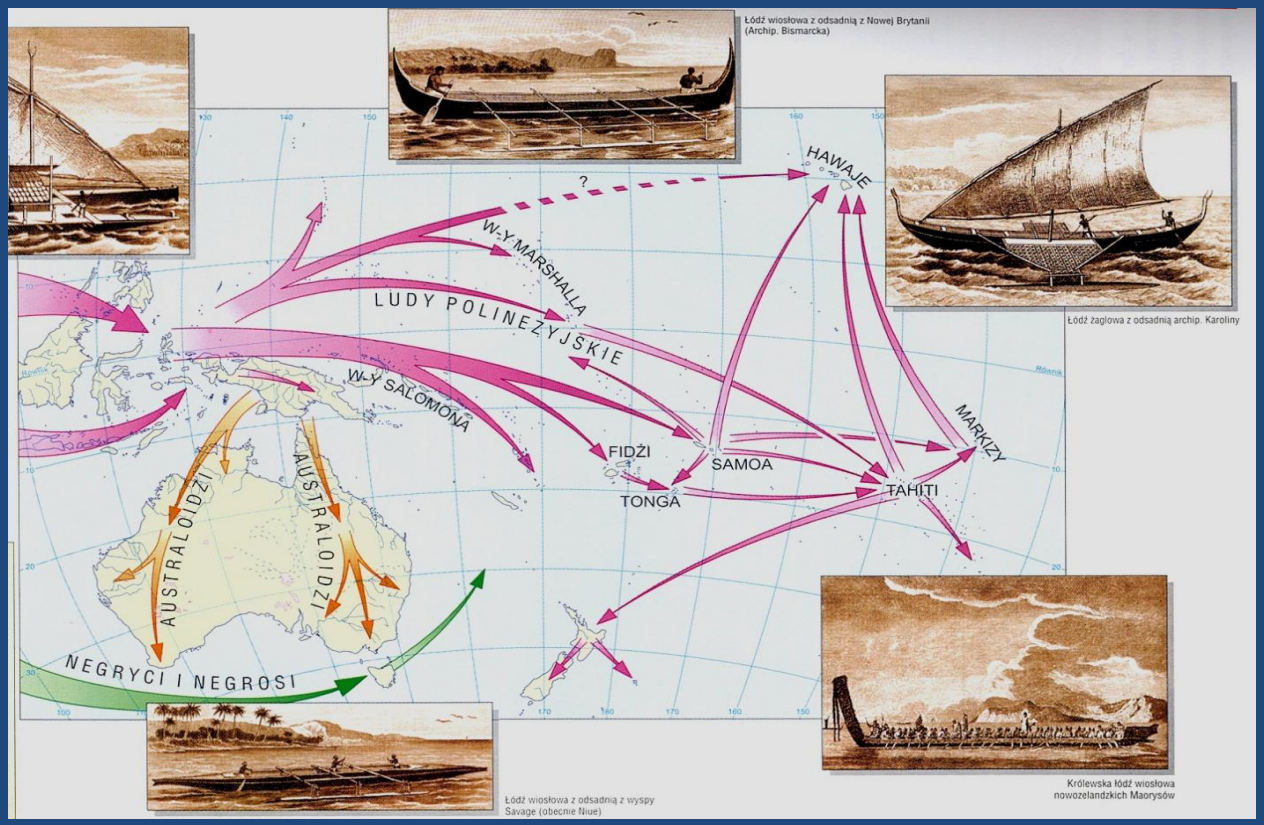

Kontynent Australii został zasiedlony około:

a. 135 000 lat temu
b. 105 000 lat temu
c. 50 000 lat temu
d. 25 000 lat temu

Pytanie 6

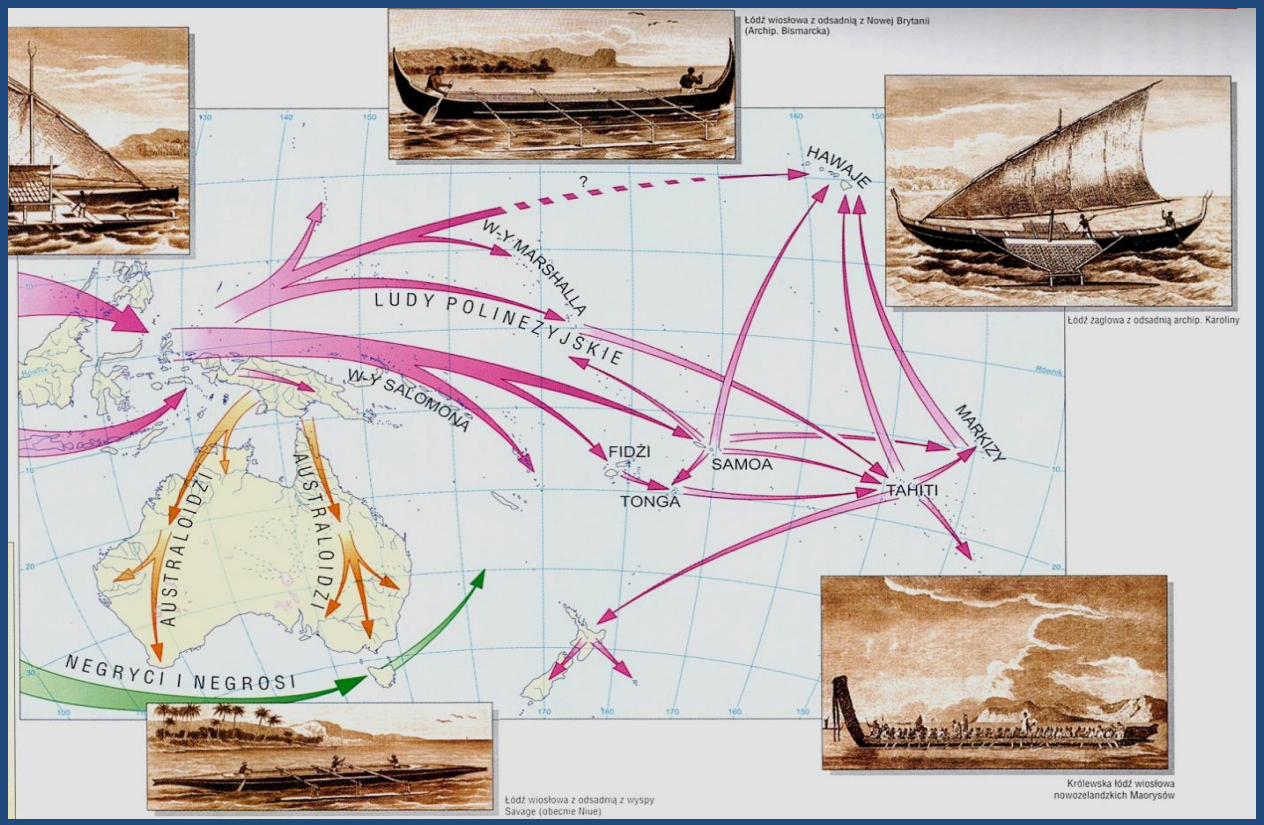

Kontynent Australii został zasiedlony około:

a. 135 000 lat temu
b. 105 000 lat temu
c. 50 000 lat temu
d. 25 000 lat temu

Pytanie 7

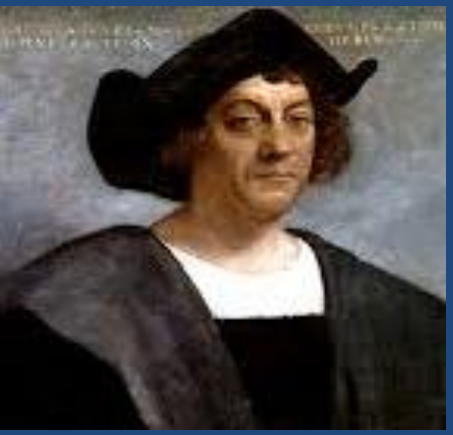

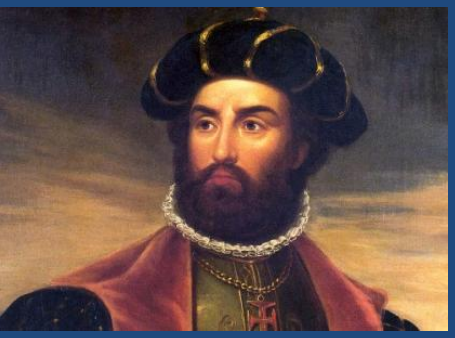

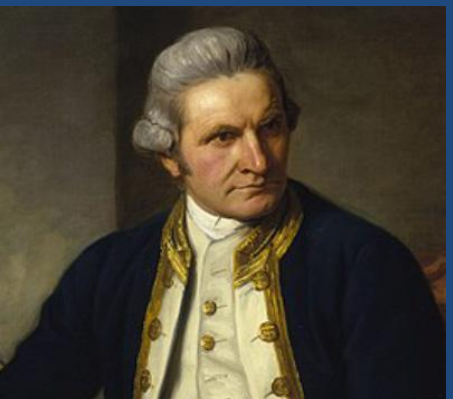

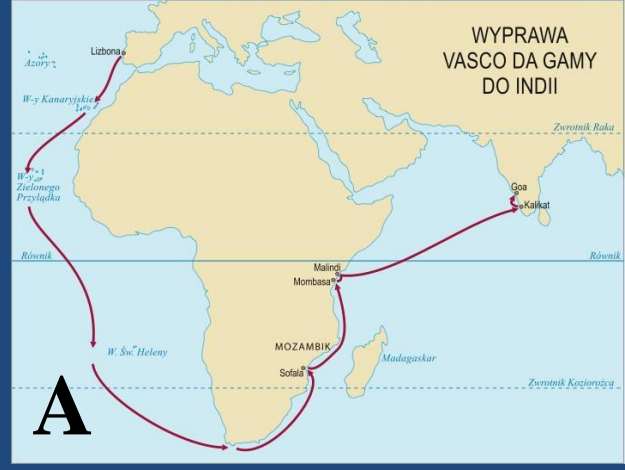

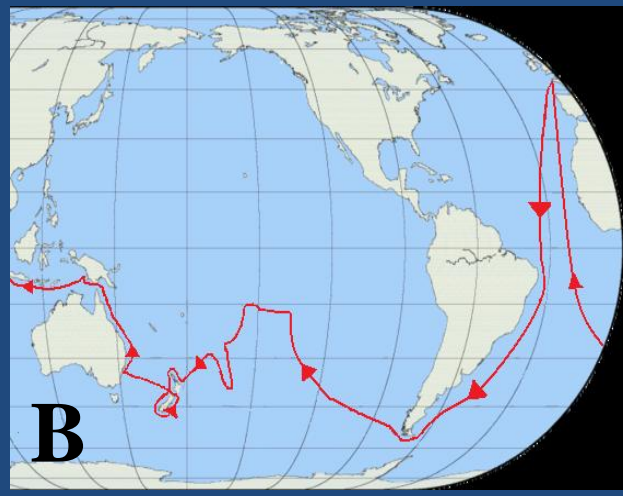

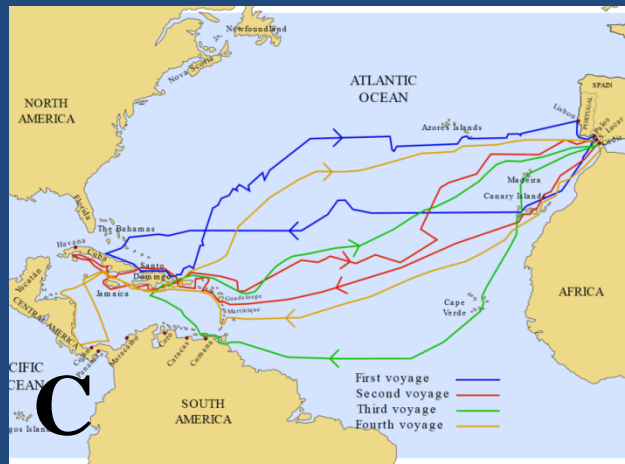

Rozpoznaj pokazane postacie a następnie połącz każdą z nich z odpowiednią mapą.

Pytanie 7

Rozpoznaj pokazane postacie a następnie połącz każdą z nich z odpowiednią mapą.

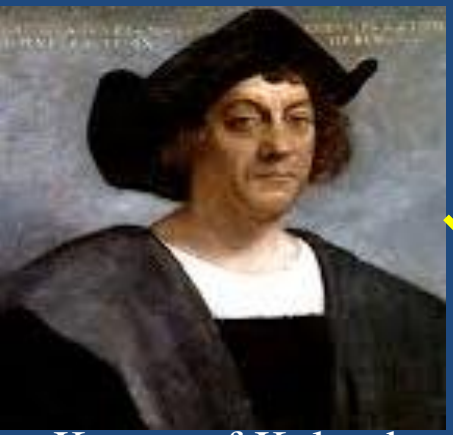

Krzysztof Kolumb

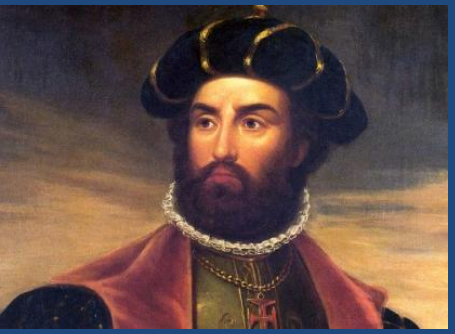

Vasco da Gama

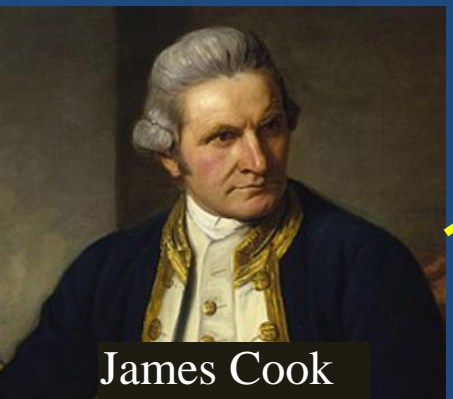

James Cook

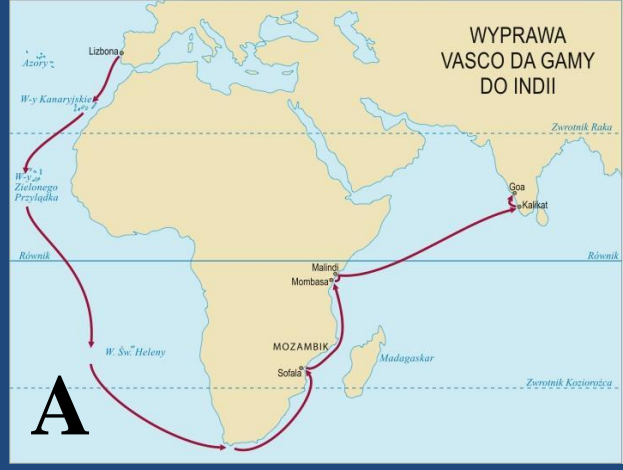

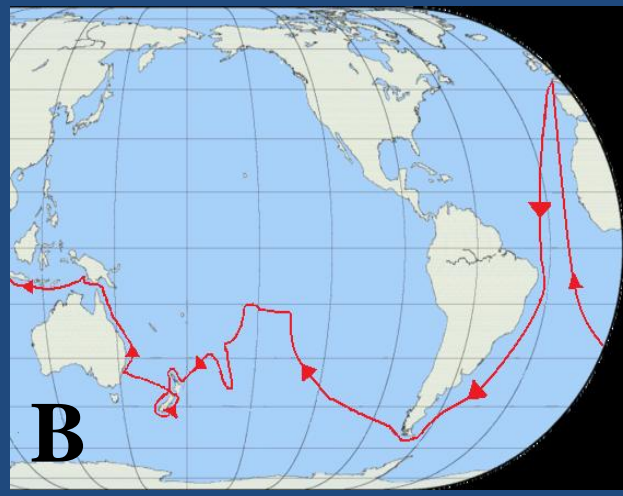

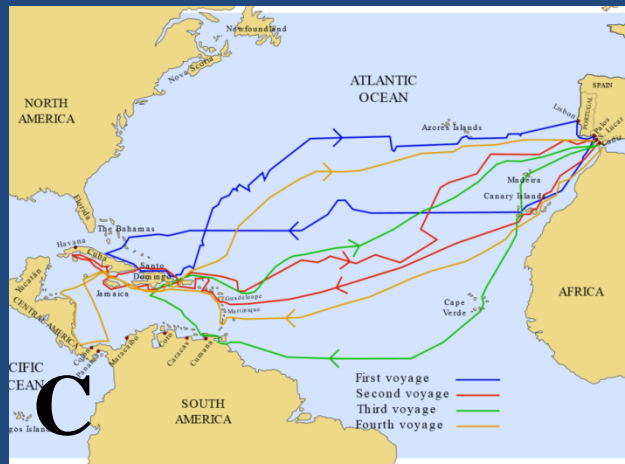

Pytanie 8

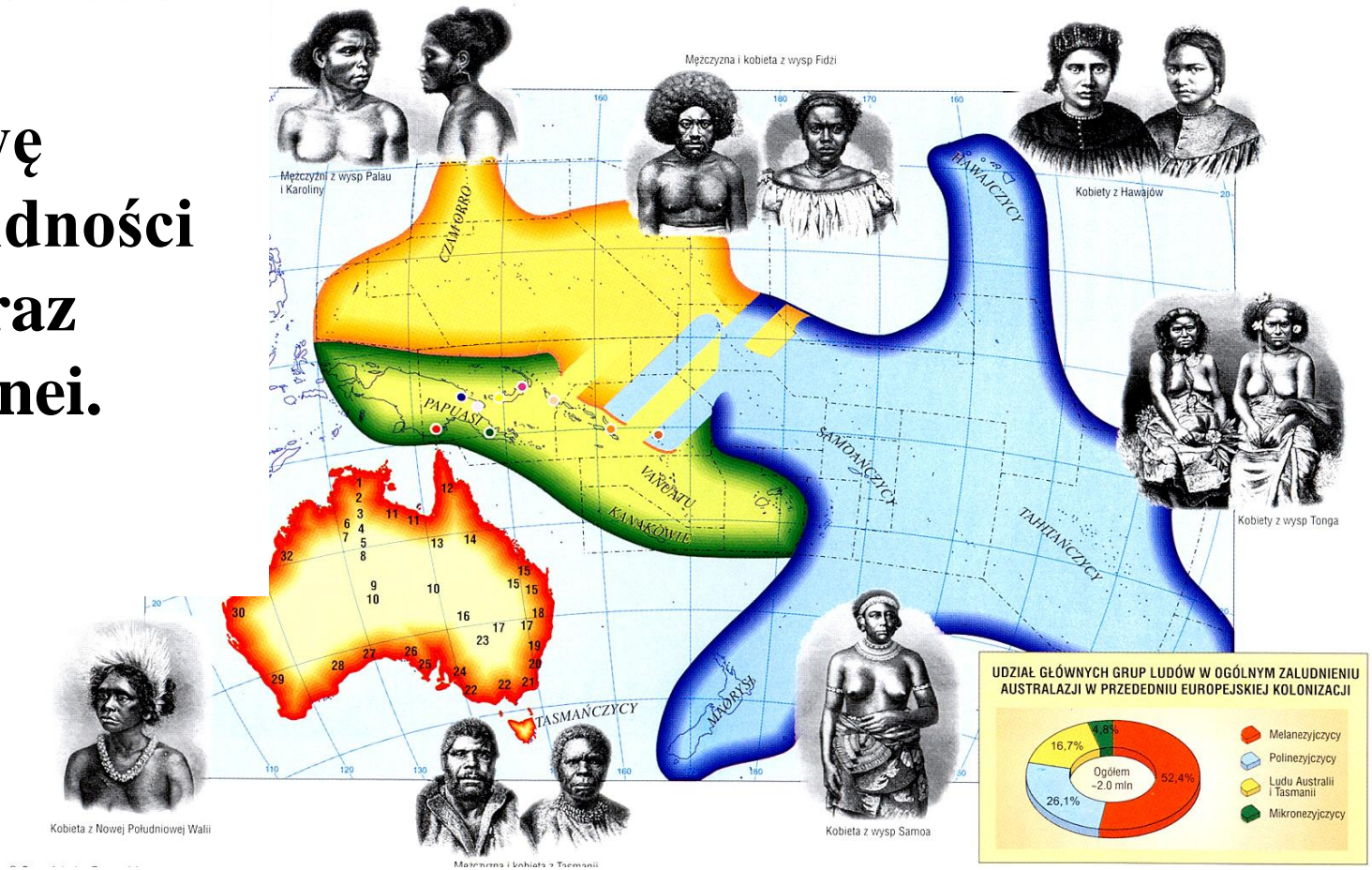

Podaj nazwę rdzennej ludności Australii oraz Nowej Gwinei.

Australia

Nowa Gwinea

Pytanie 8

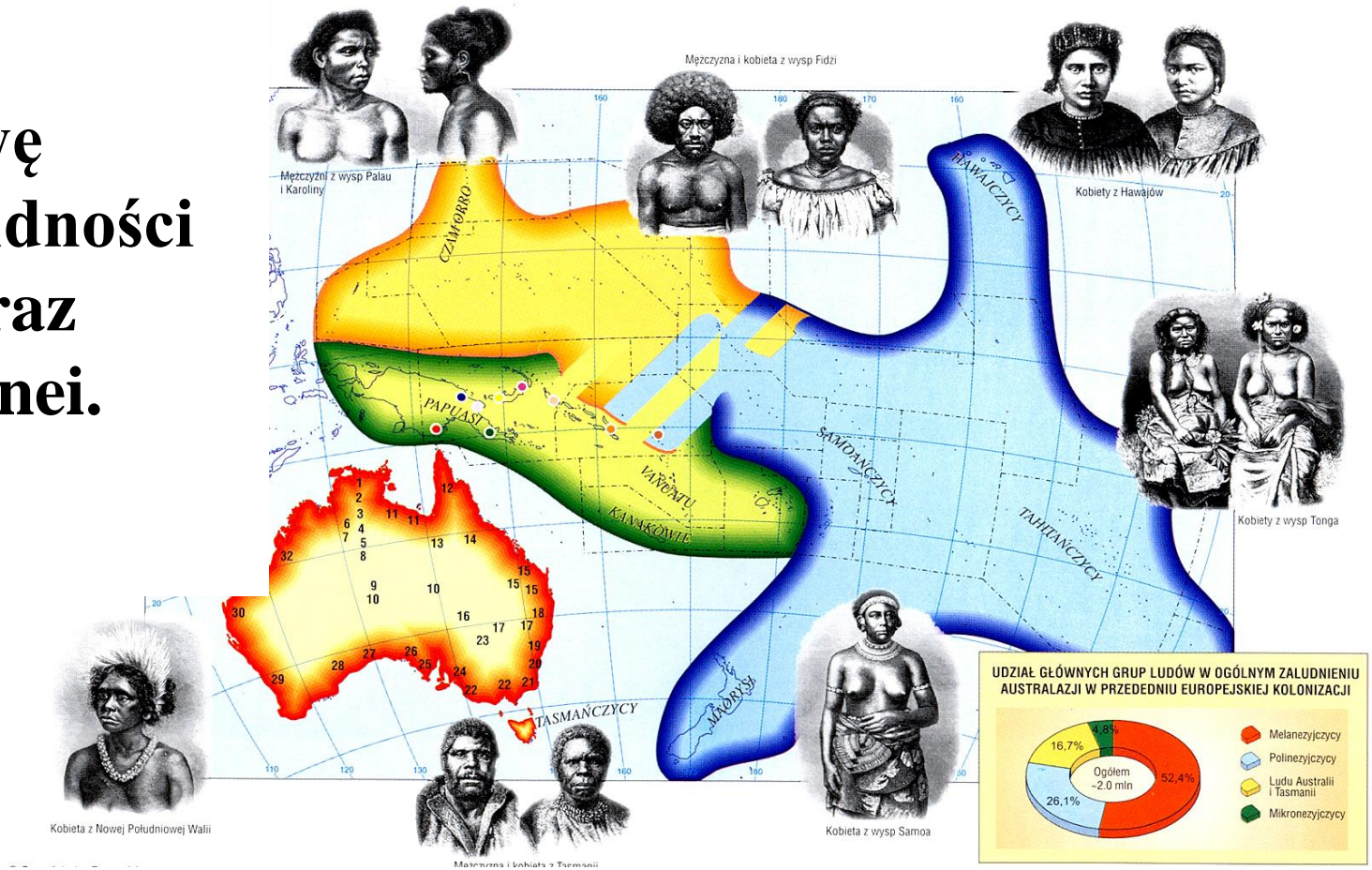

Podaj nazwę rdzennej ludności Australii oraz Nowej Gwinei.

Australia - Aborygeni

Nowa Gwinea - Papuasi

Pytanie 9

Wśród zdjęć archiwalnych wskaż to zdjęcie, na którym widoczni są Aborygeni.

A

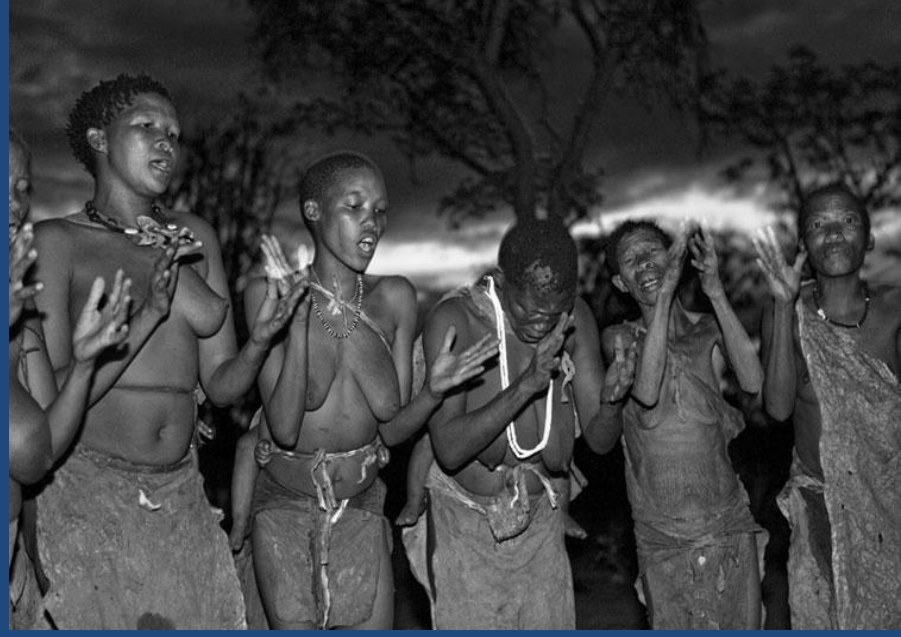

B

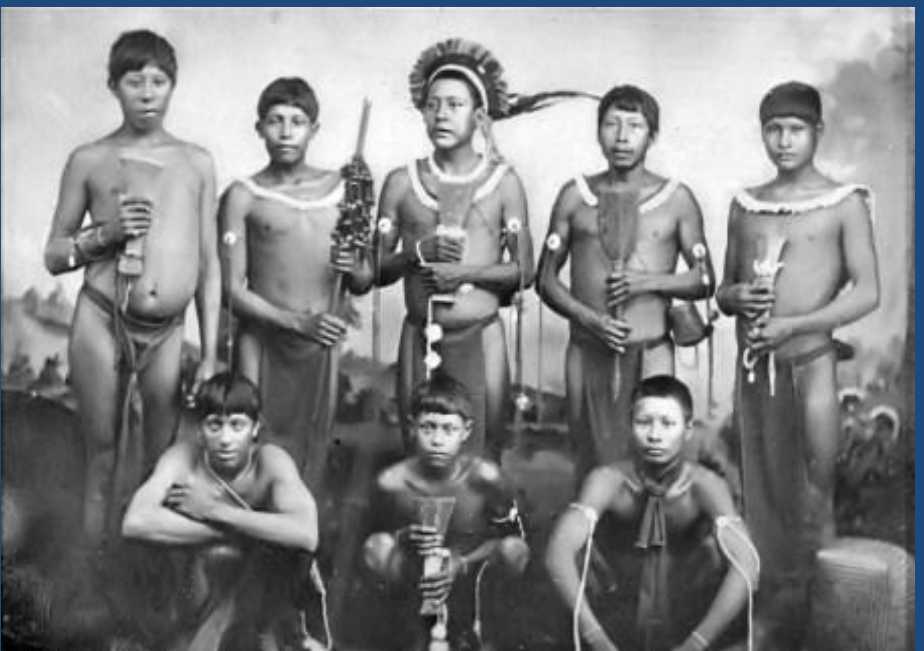

C

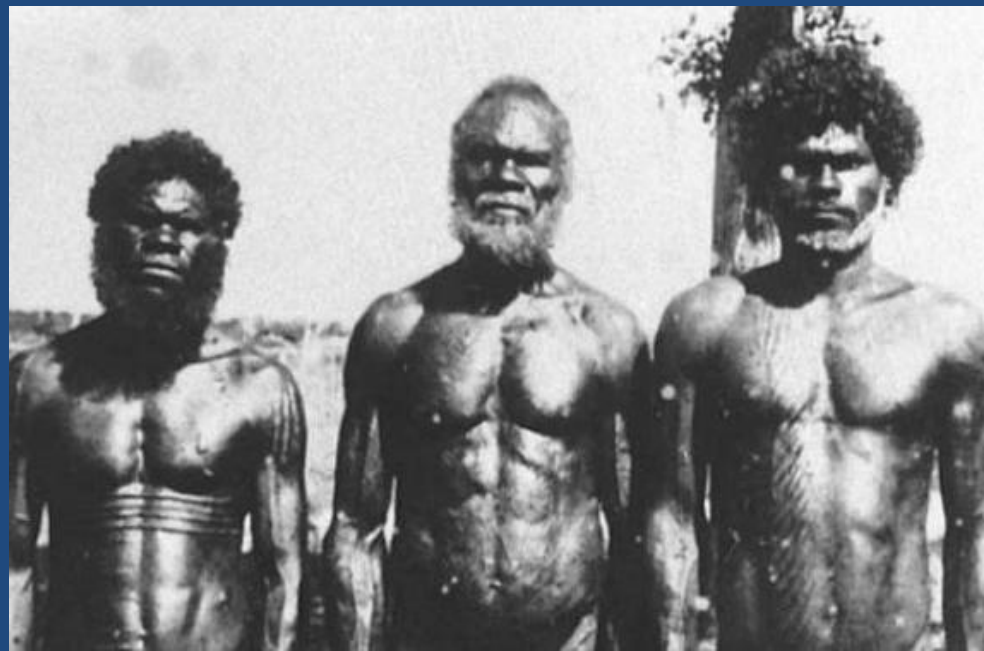

Pytanie 9

Wśród zdjęć archiwalnych wskaż to zdjęcie, na którym widoczni są Aborygeni.

A

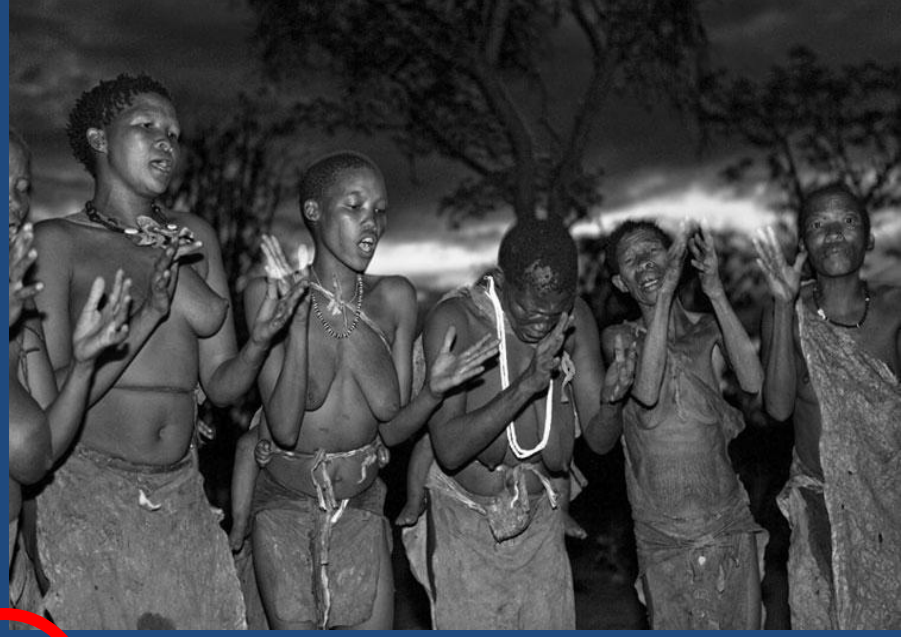

B

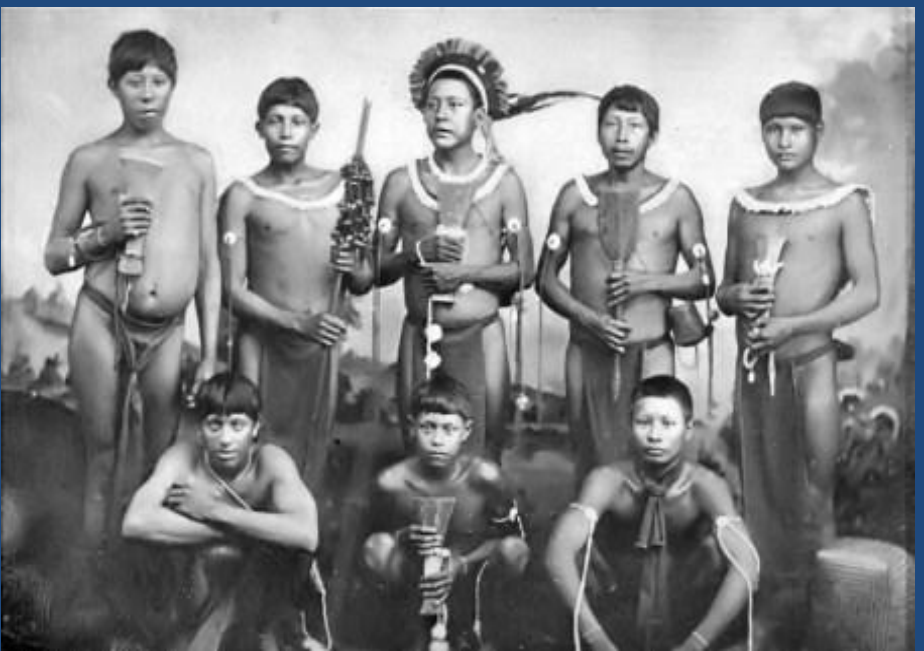

C

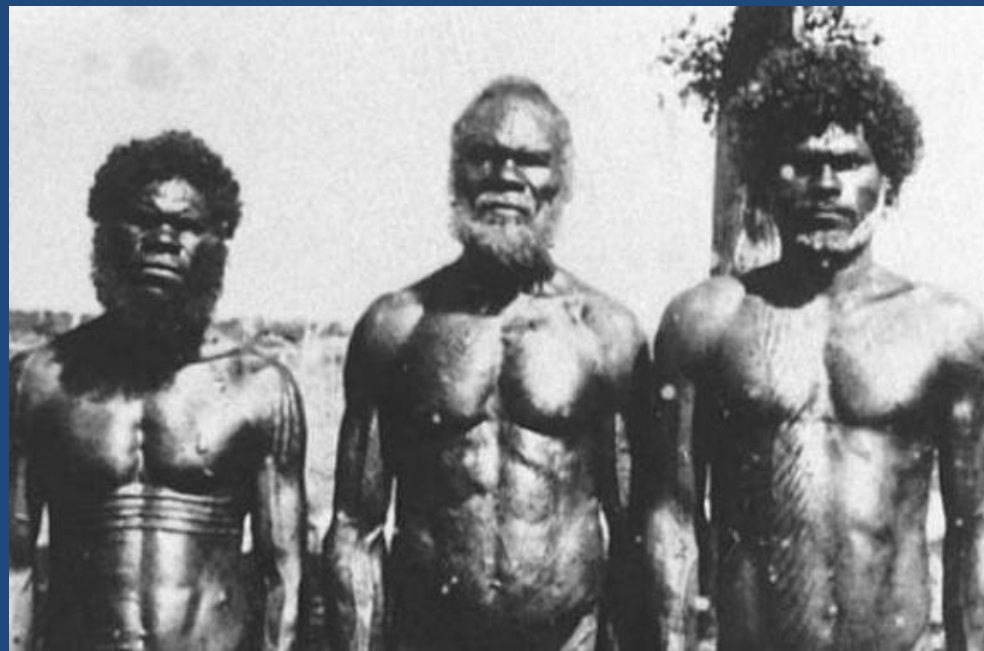

Pytanie 10

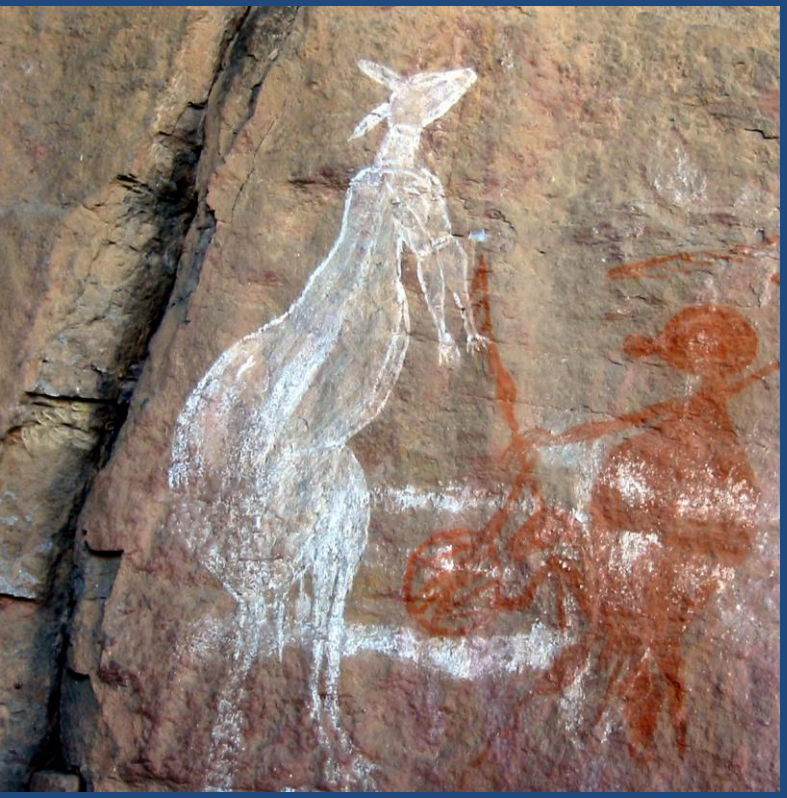

A

B

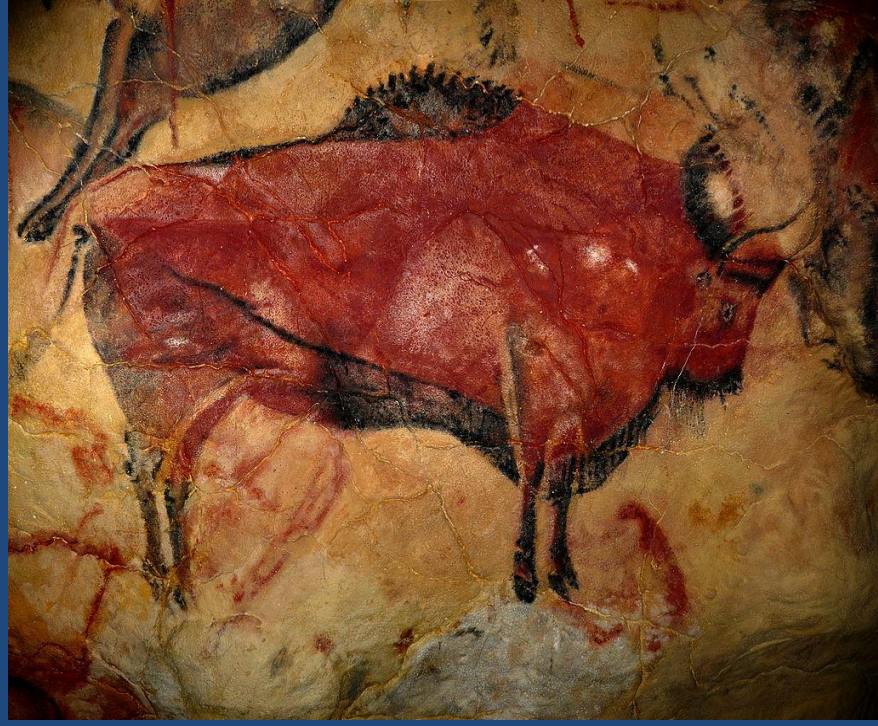

C

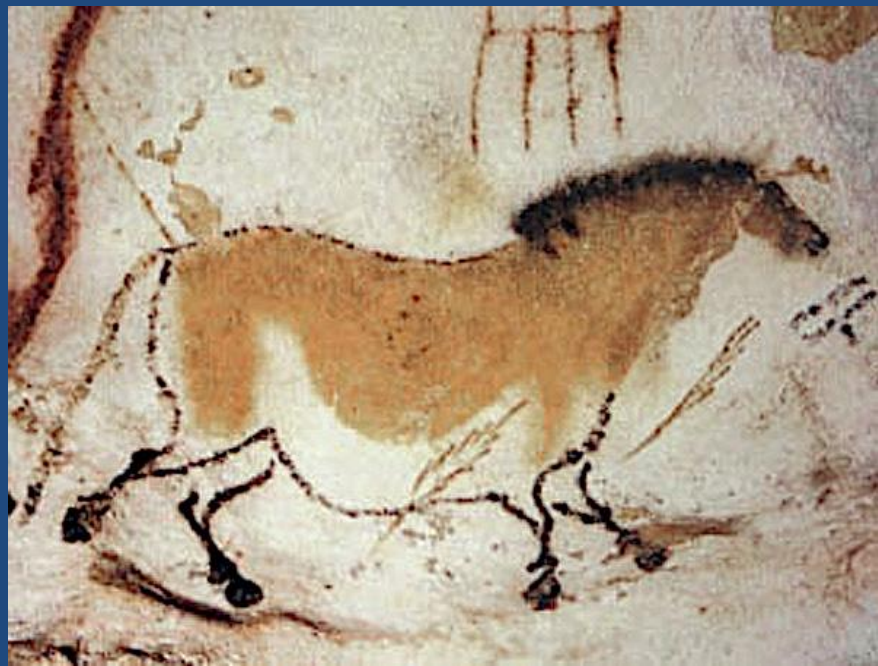

Które z naskalnych malowideł znajduje się w Australii?

Pytanie 10

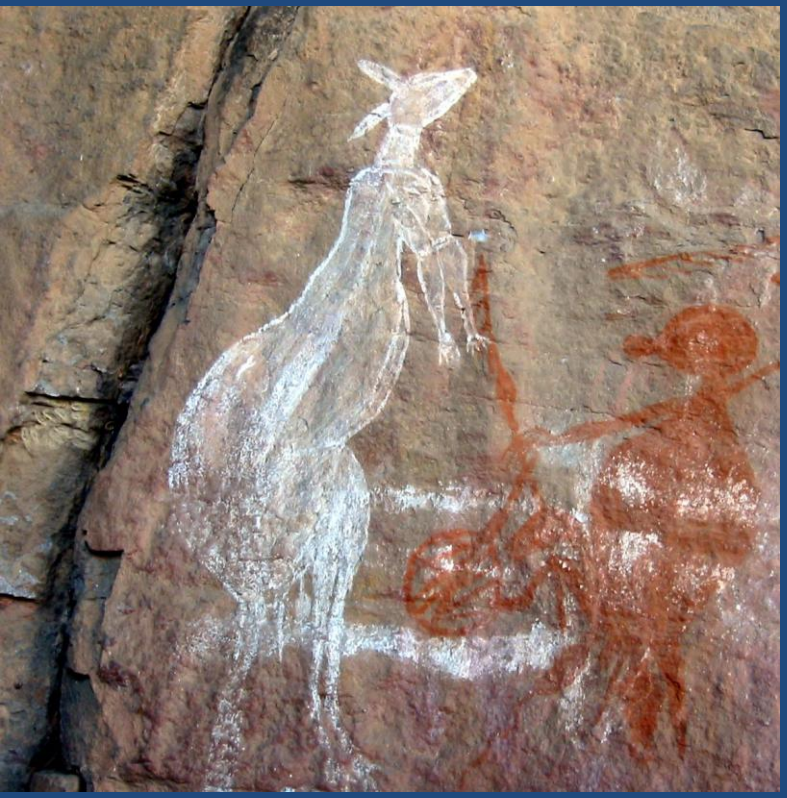

A

Które z naskalnych malowideł znajduje się w Australii?

Pytanie 11

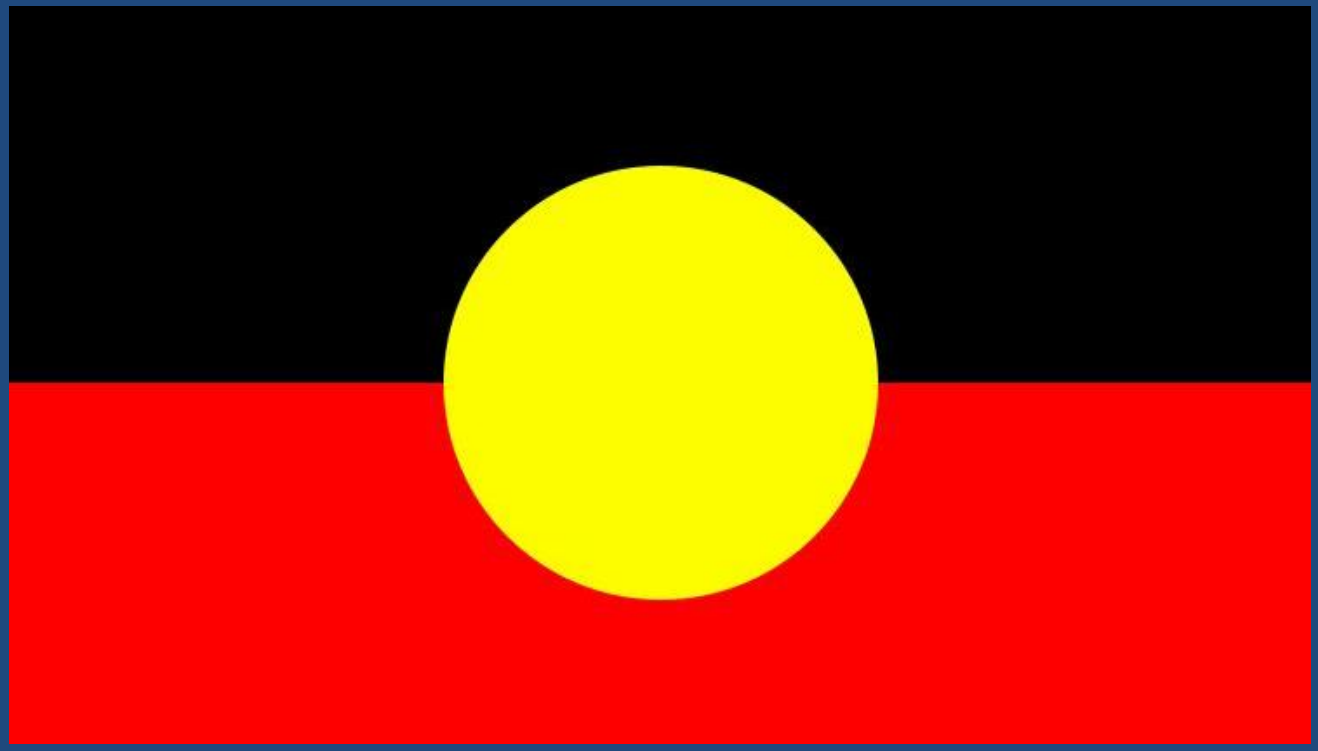

Oto flaga Aborygenów, przypisz do występujących na niej trzech barw odpowiednie symbole.

1. Symbol rdzennych mieszkańców Australii

2. Symbol ziemi australijskiej

3. Symbol słońca

Pytanie 11

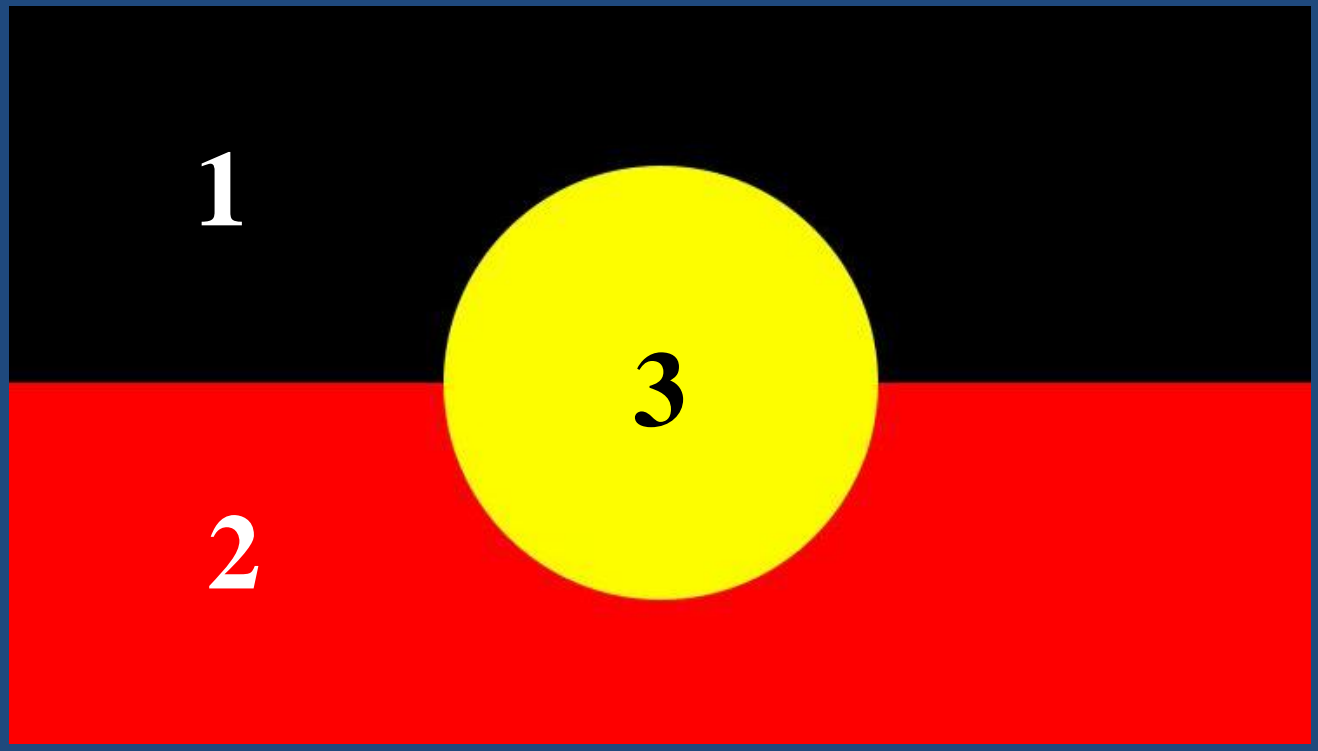

Oto flaga Aborygenów, przypisz do występujących na niej trzech barw odpowiednie symbole.

1. Symbol rdzennych mieszkańców Australii

2. Symbol ziemi australijskiej

3. Symbol słońca

Pytanie 12

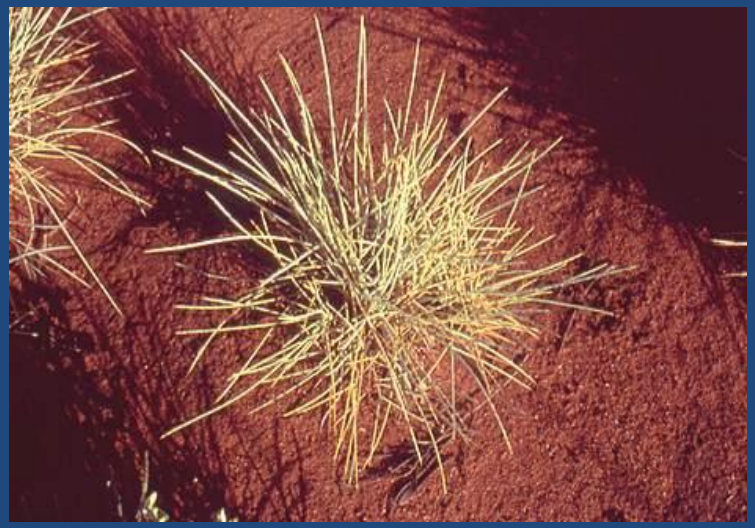

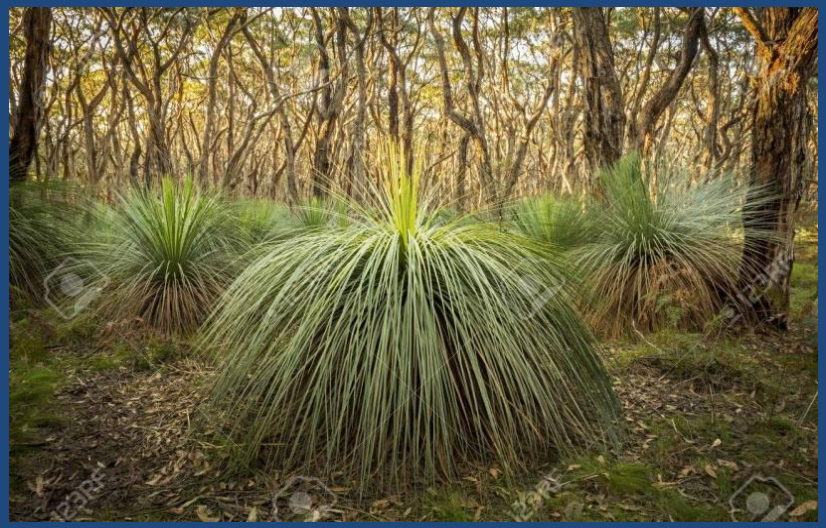

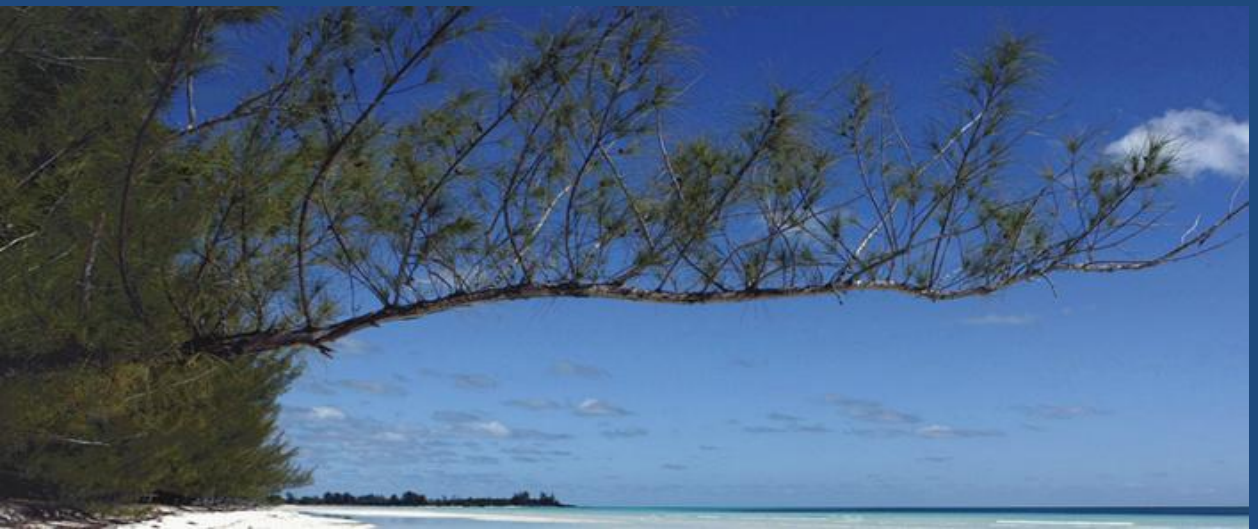

Dopasuj nazwy flory australijskiej do widocznych zdjęć.

Kazuaryna

Spinifex

Drzewo trawiaste

Pytanie 12

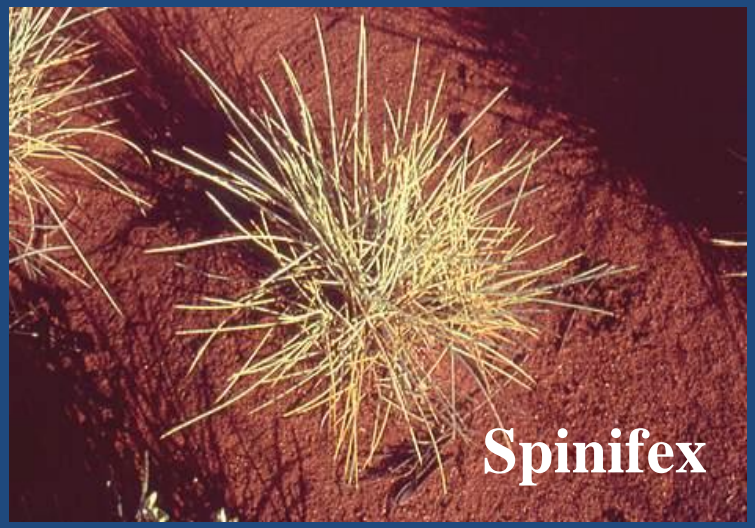

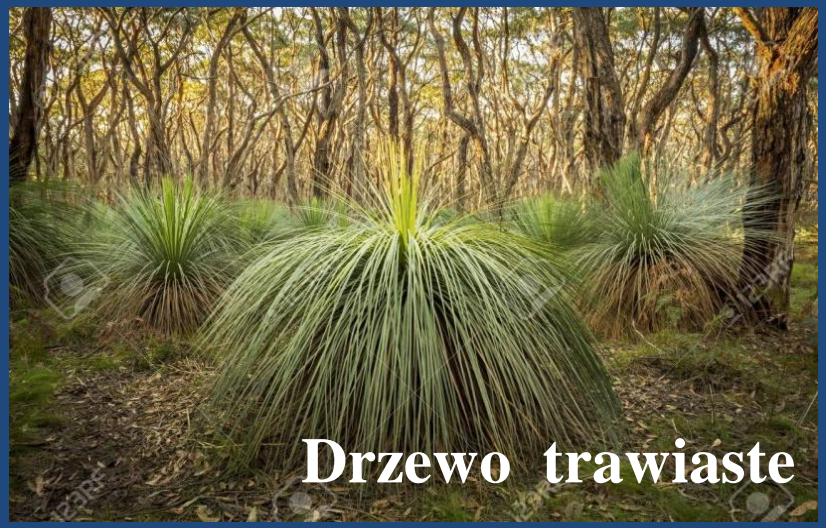

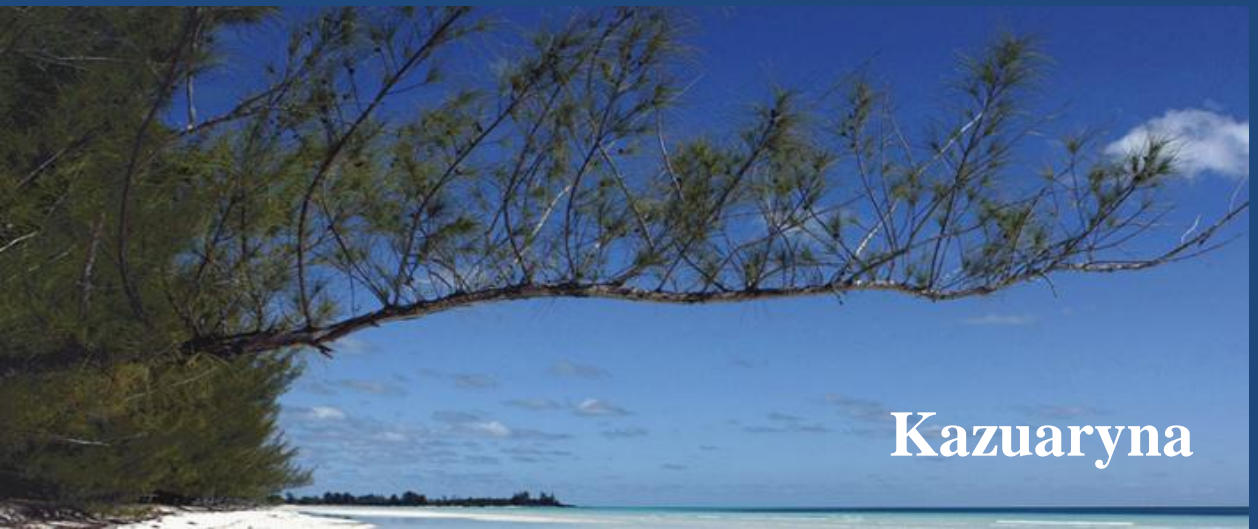

Dopasuj nazwy flory australijskiej do widocznych zdjęć.

Pytanie 13 Które z widocznych zwierząt jest gatunkiem wymarłym?

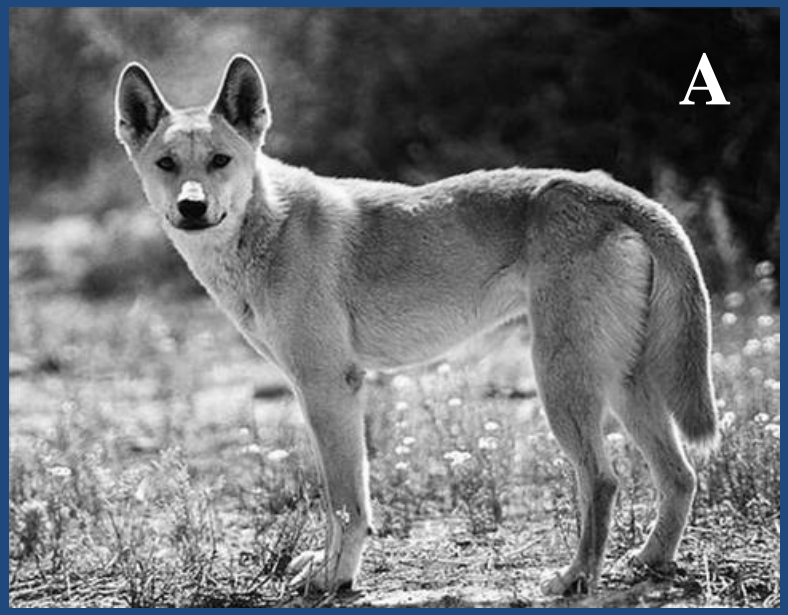

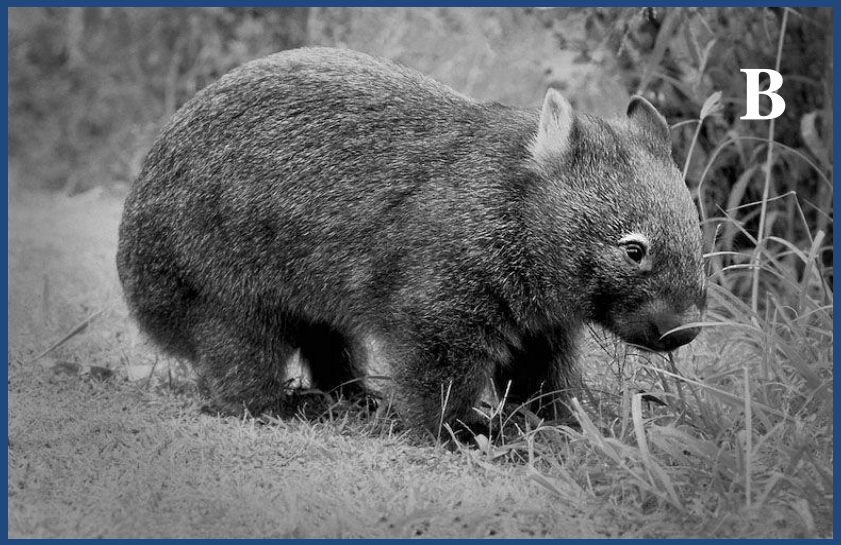

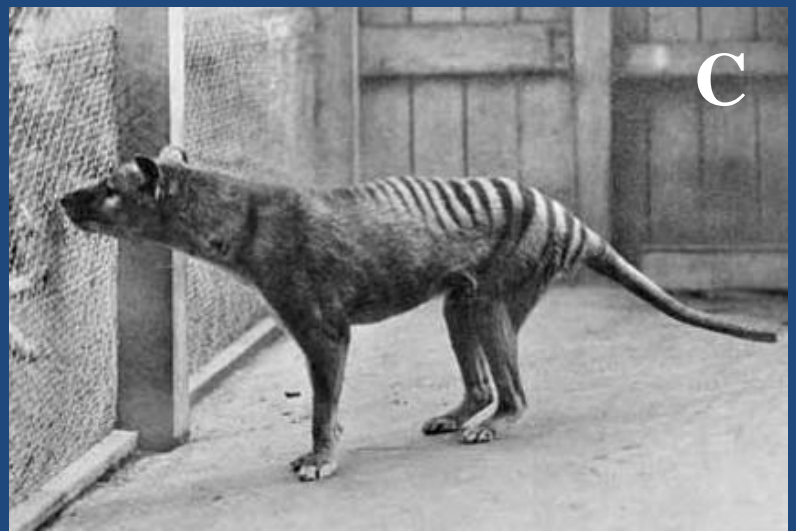

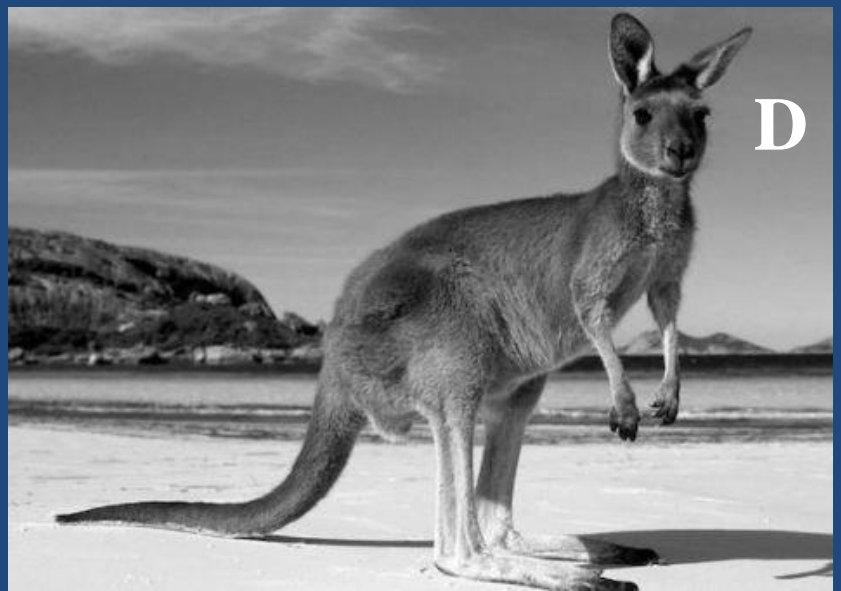

Pytanie 13 Które z widocznych zwierząt jest gatunkiem wymarłym?

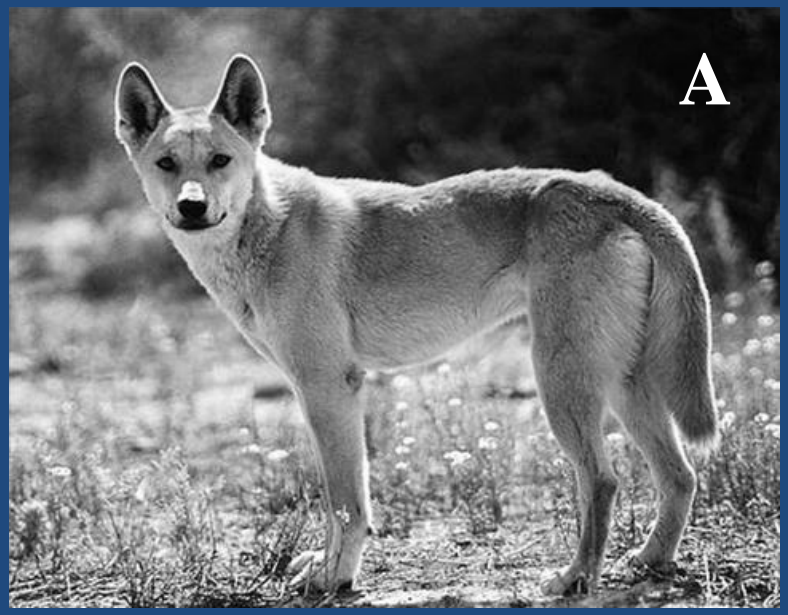

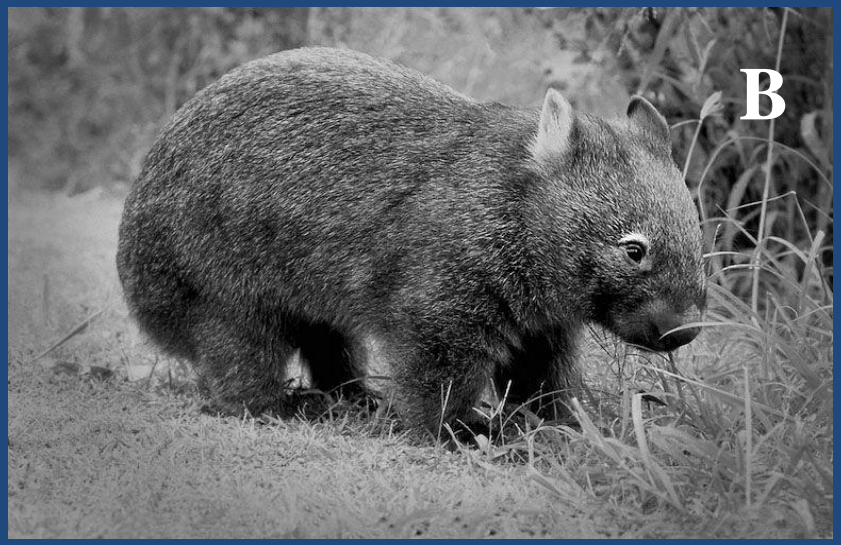

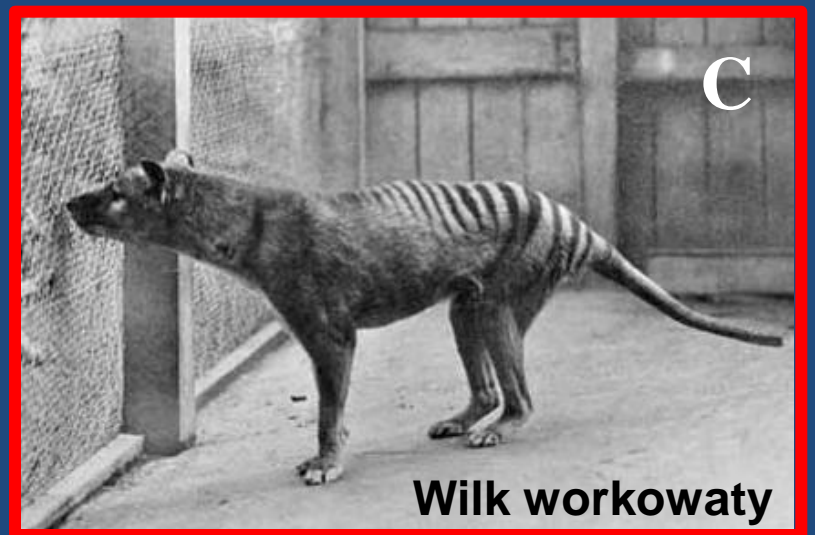

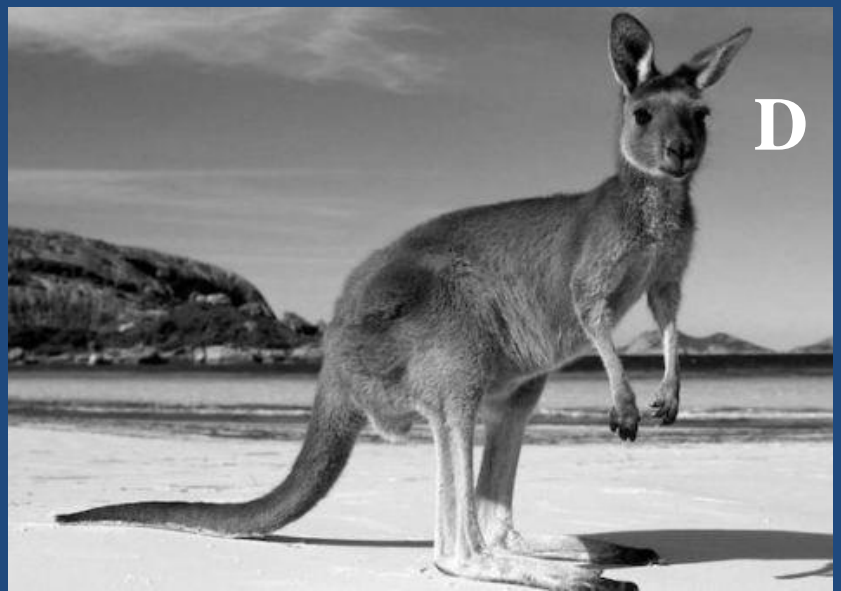

Pytanie 14

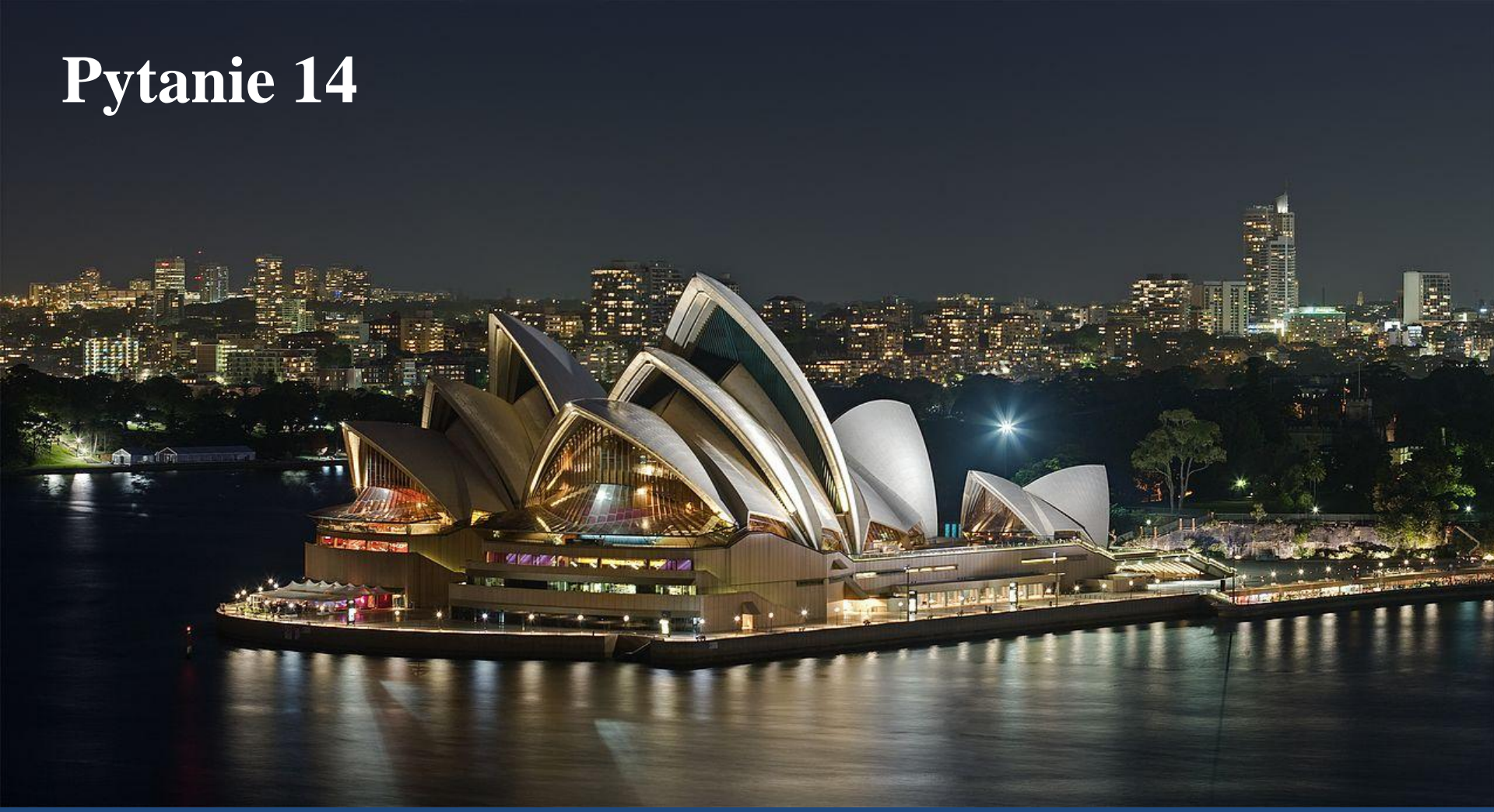

Jaka instytucja znajduje się w widocznym na zdjęciu gmachu?

A. Biblioteka Narodowa

B. Muzeum Sztuki Nowoczesnej

C. Opera

D. Uniwersytet

Pytanie 14

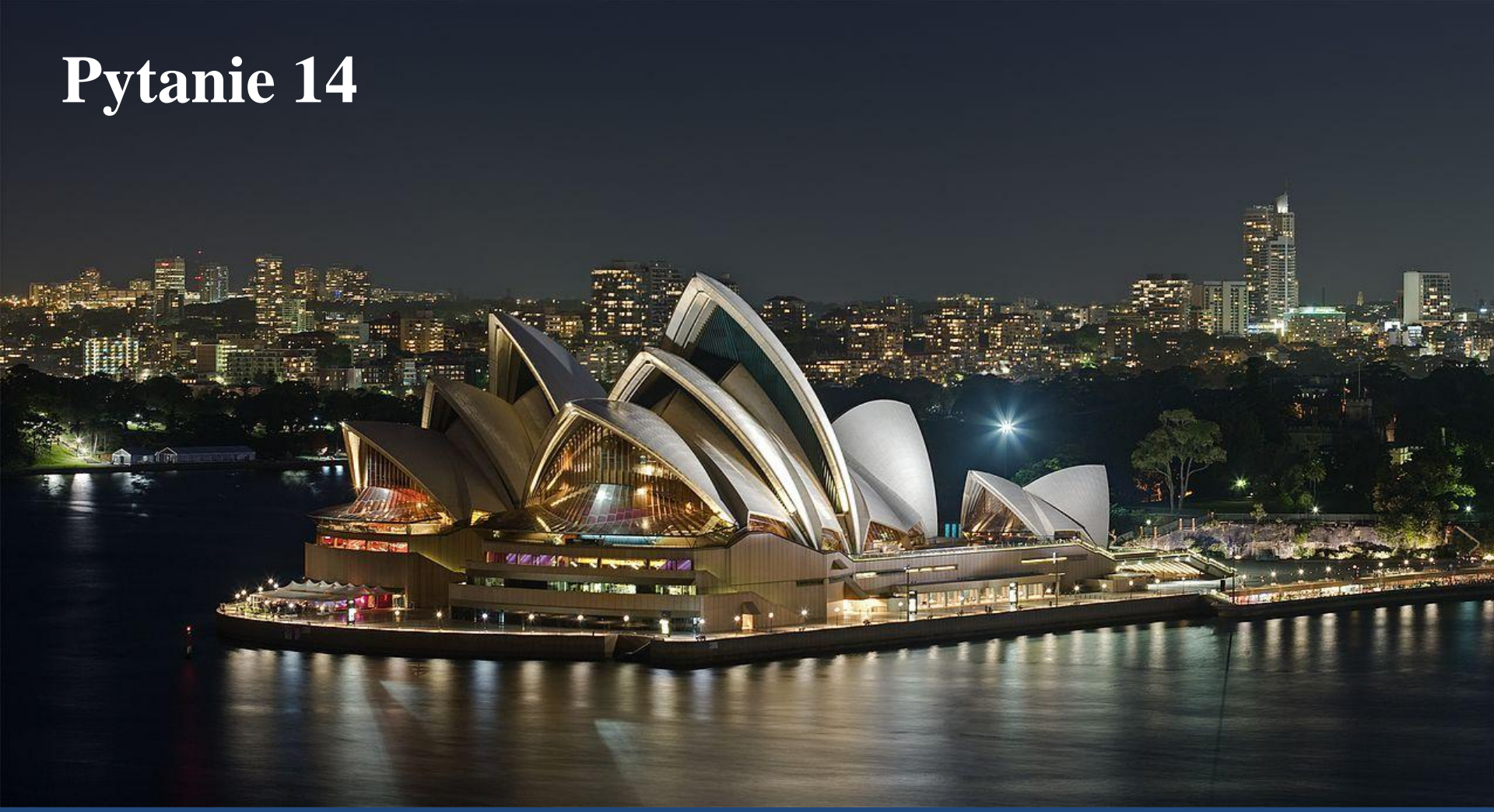

Jaka instytucja znajduje się w widocznym na zdjęciu gmachu?

A. Biblioteka Narodowa

B. Muzeum Sztuki Nowoczesnej

C. Opera

D. Uniwersytet

Pytanie 15

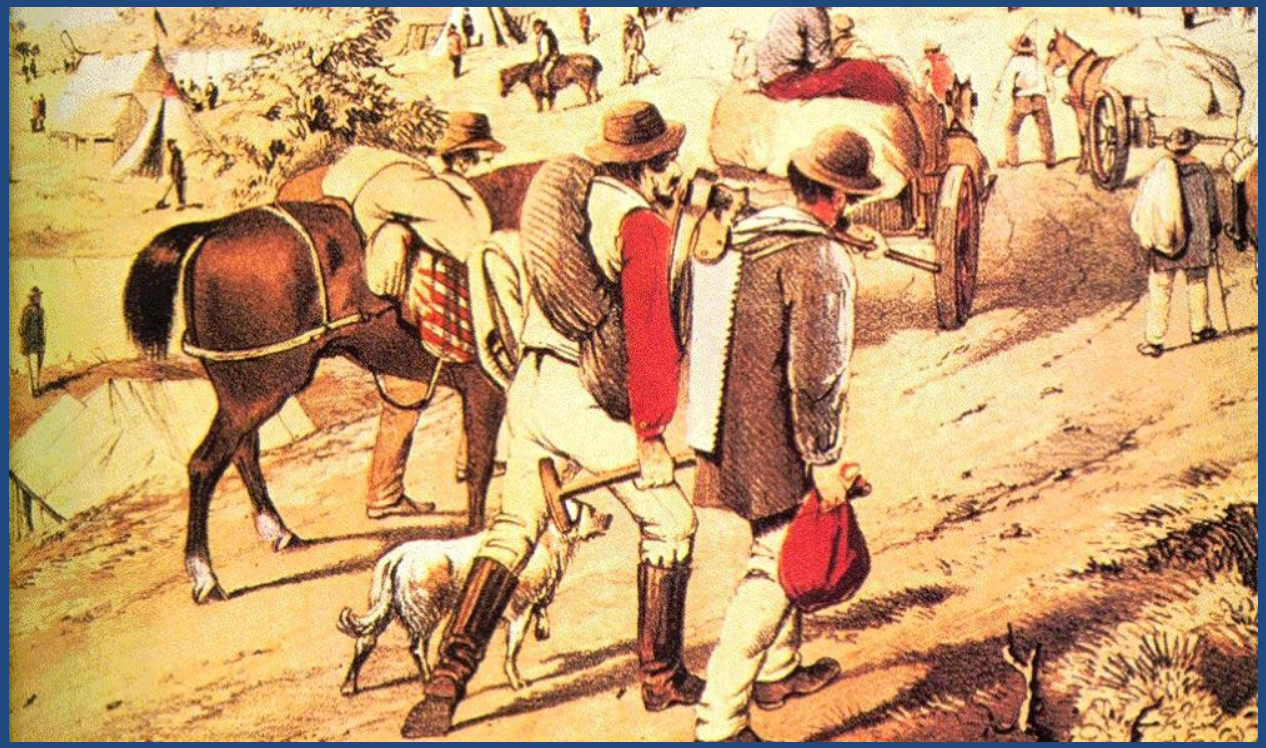

Jakie wydarzenie spowodowało gwałtowny napływ osadników do Australii po roku 1850?

Pytanie 15

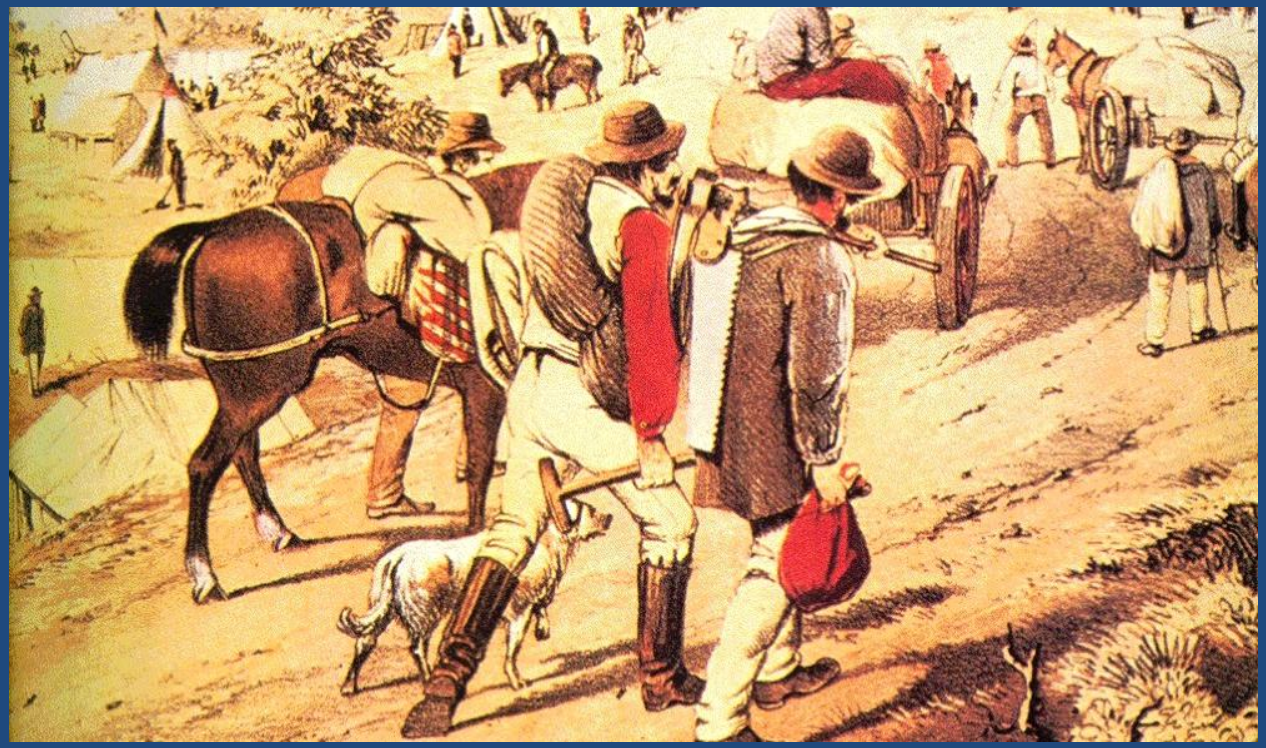

Odkrycie

złóż

złota

Jakie wydarzenie spowodowało gwałtowny napływ osadników do Australii po roku 1850?

Pytanie 16

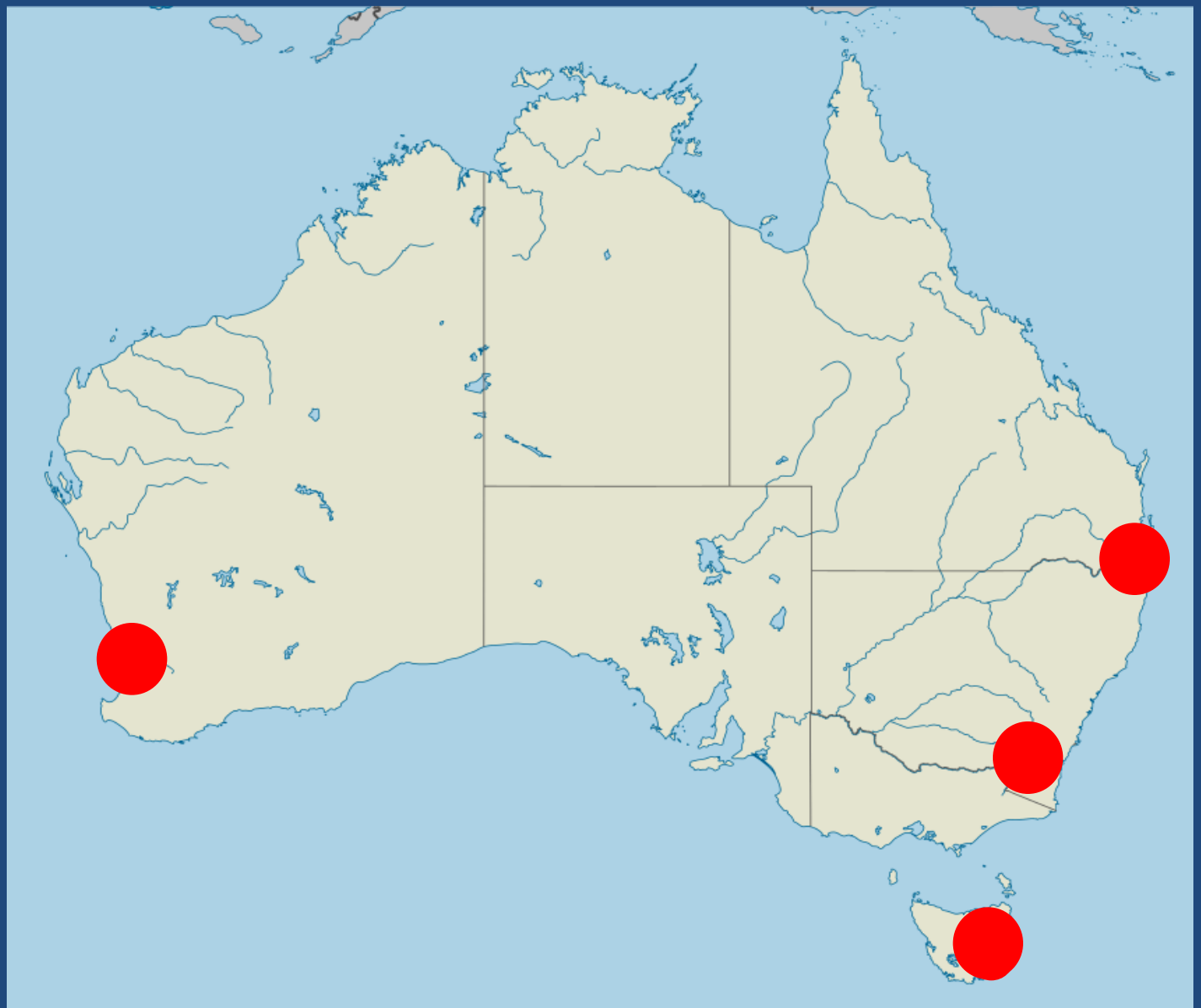

Dopasuj nazwy miast do punktów na mapie.

Brisbane

Perth

Canberra

Hobart

Pytanie 16

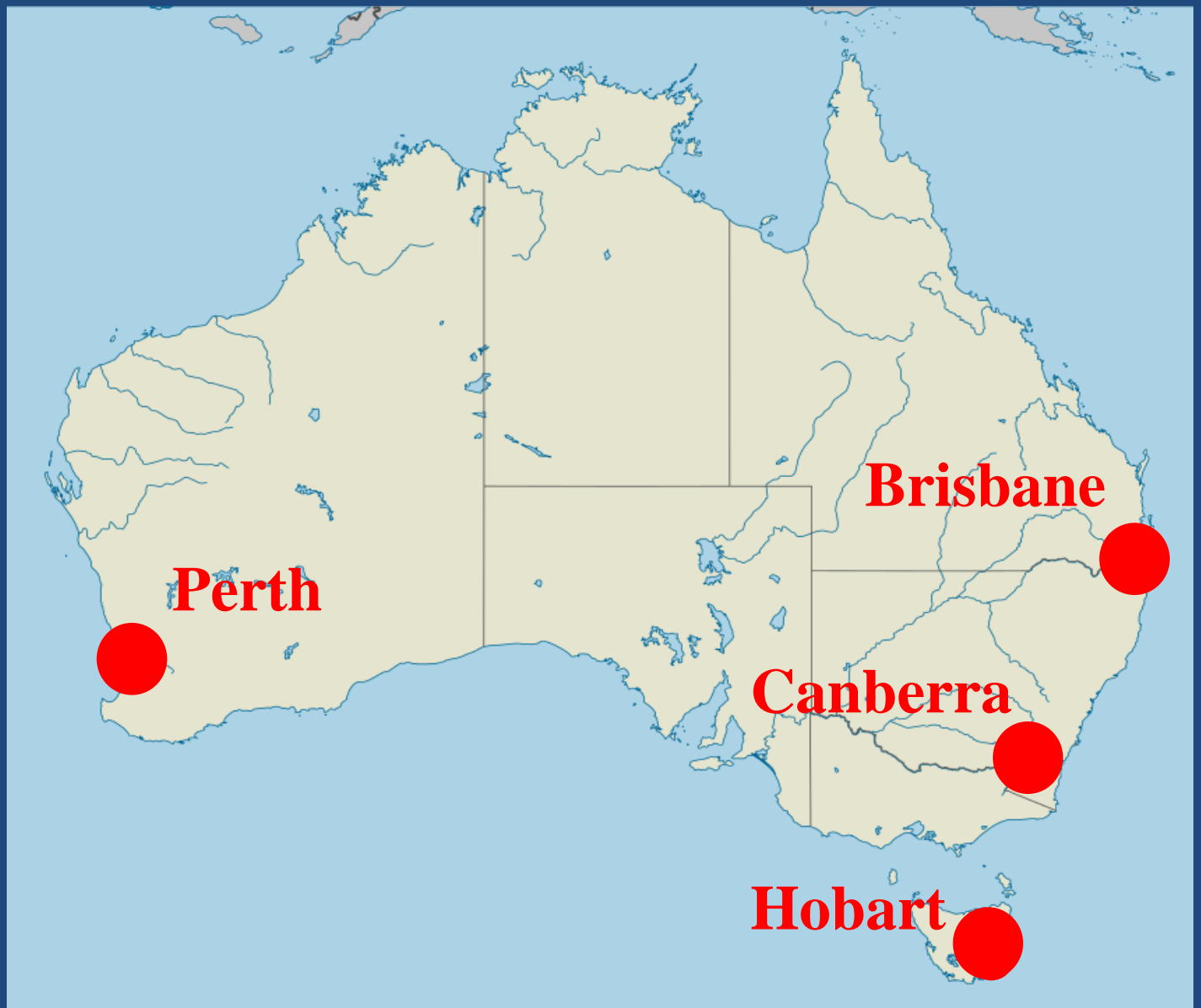

Dopasuj nazwy miast do punktów na mapie.

Pytanie 17

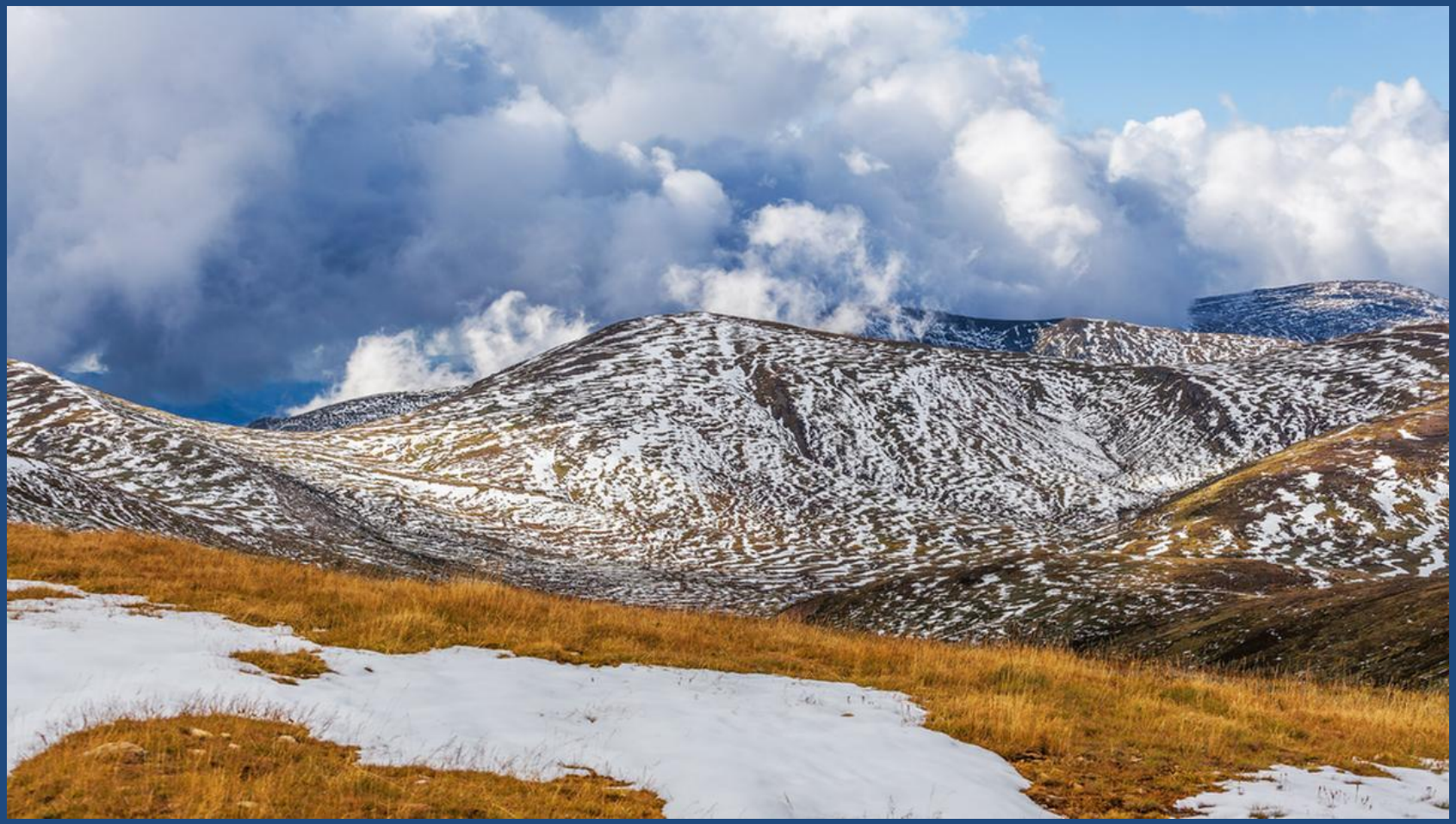

Jak nazywa się zdobywca najwyższej góry Australii i jaką nadał jej nazwę?

Pytanie 17

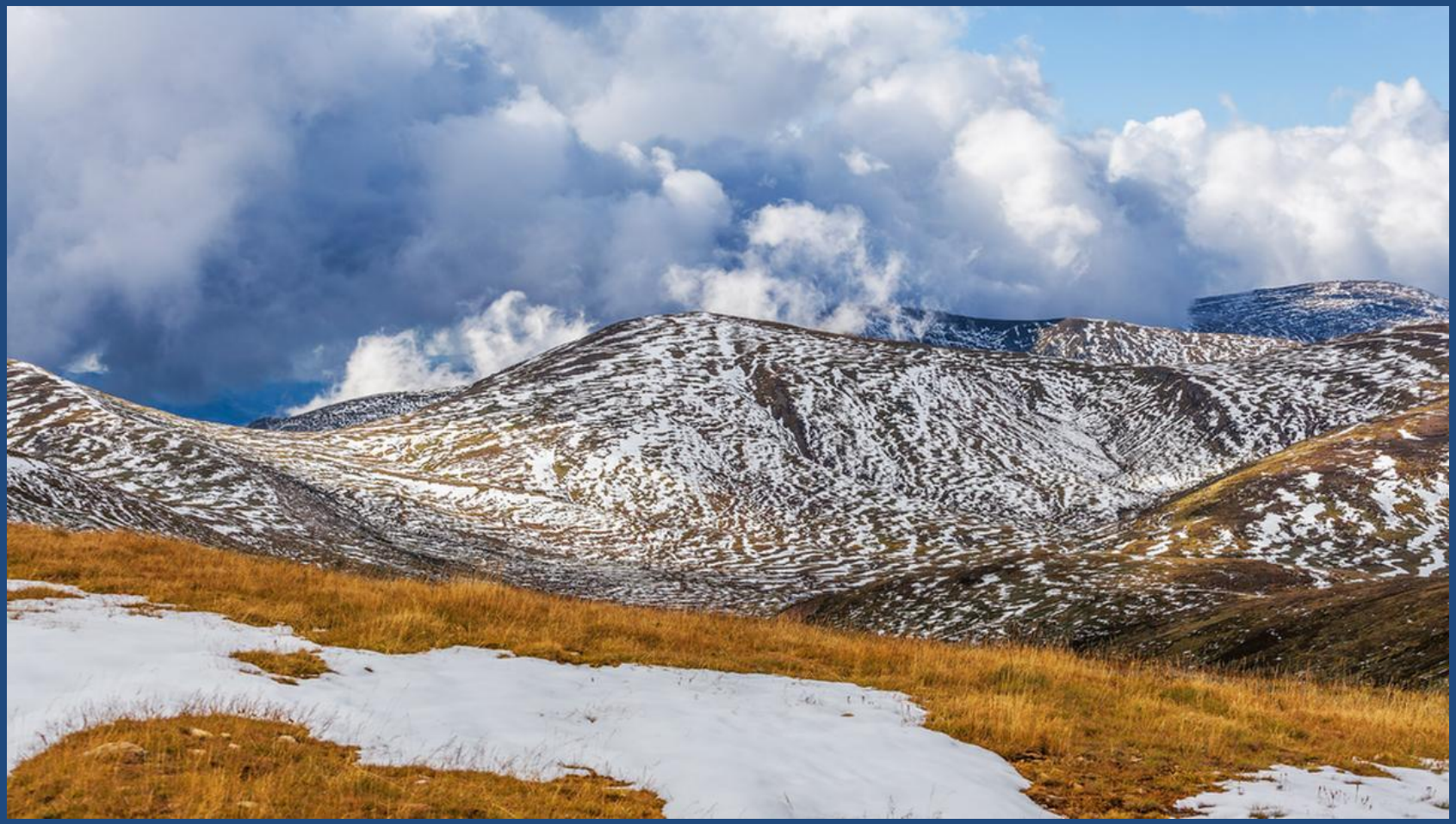

Jak nazywa się zdobywca najwyższej góry Australii i jaką nadał jej nazwę?

Paweł Edmund Strzelecki **Góra Kościuszki**

Pytanie 18

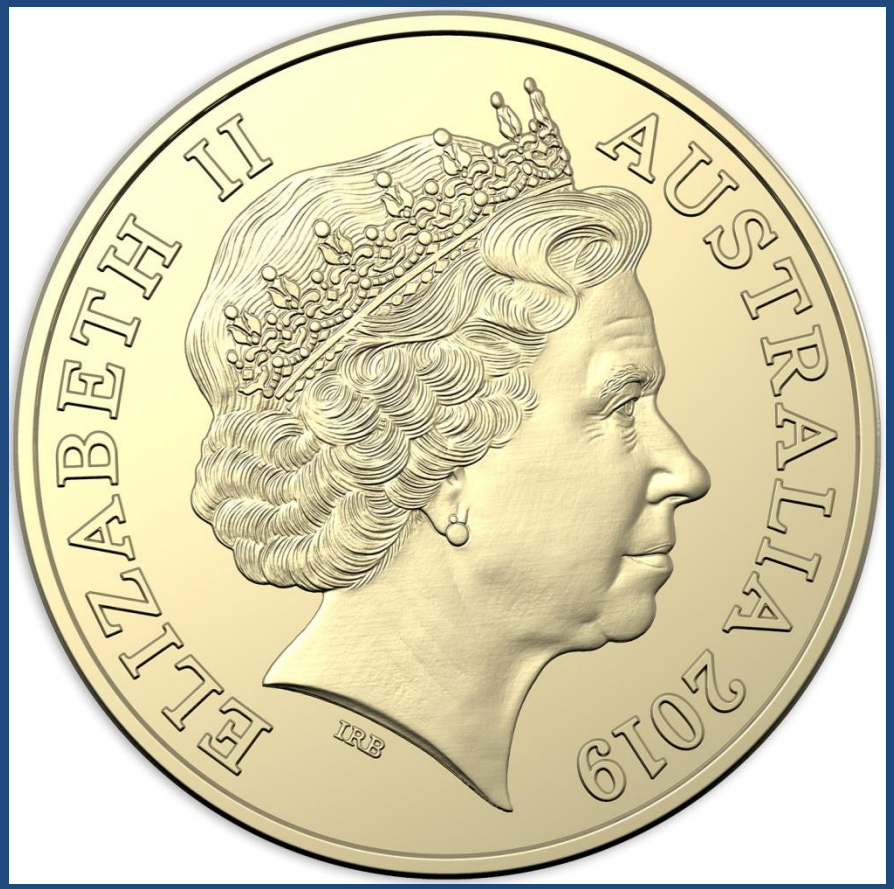

Powiedz co jest walutą Australii i dlaczego na pokazanej monecie widnieje królowa angielska?

Pytanie 18

Powiedz co jest walutą Australii i dlaczego na pokazanej monecie widnieje królowa angielska?

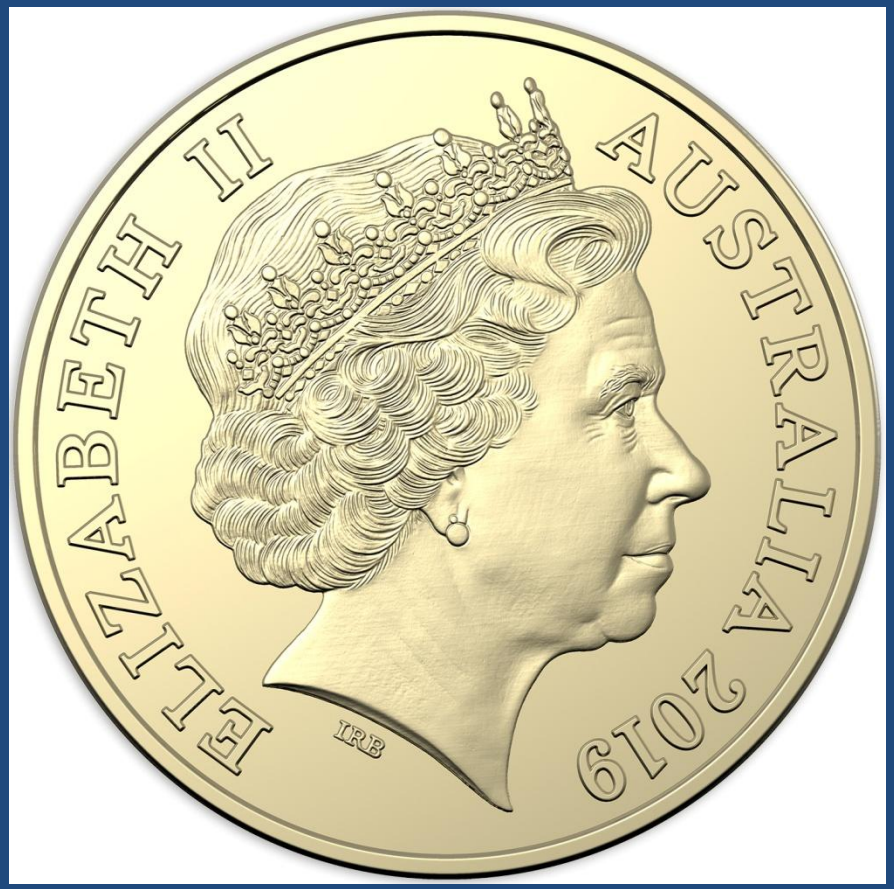

Walutą Australii jest dolar australijski, a królowa angielska Elżbieta II formalnie jest głową państwa.

Pytanie 19

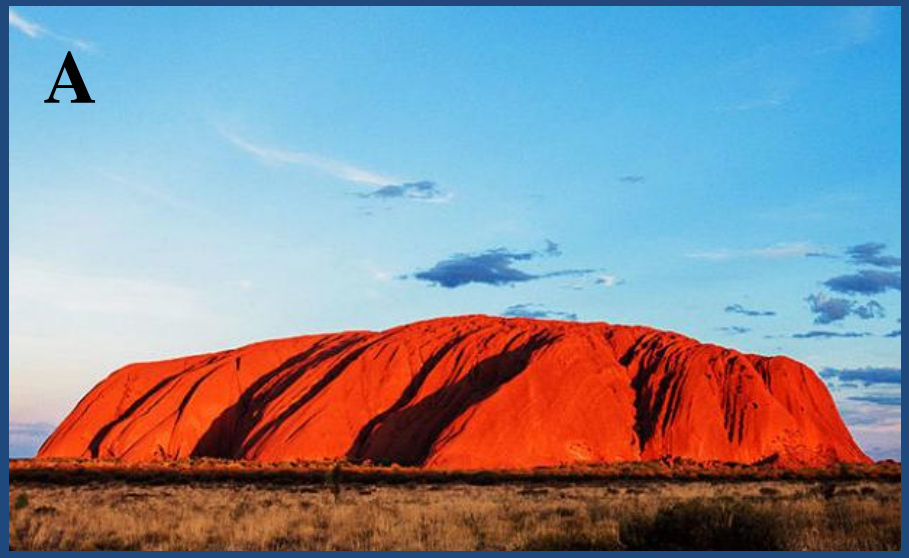

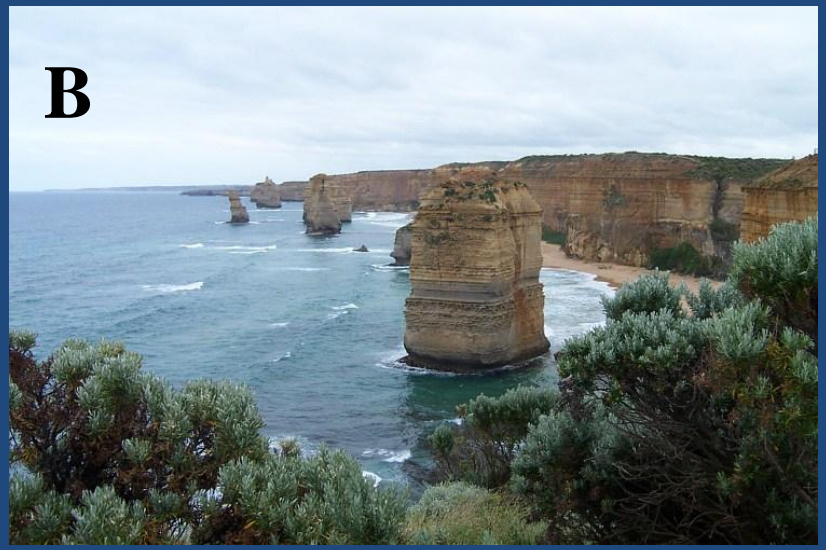

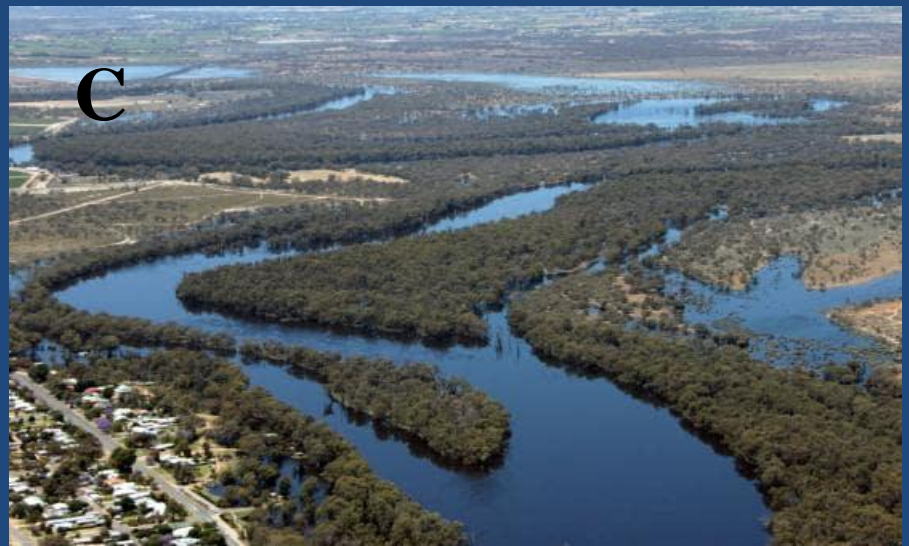

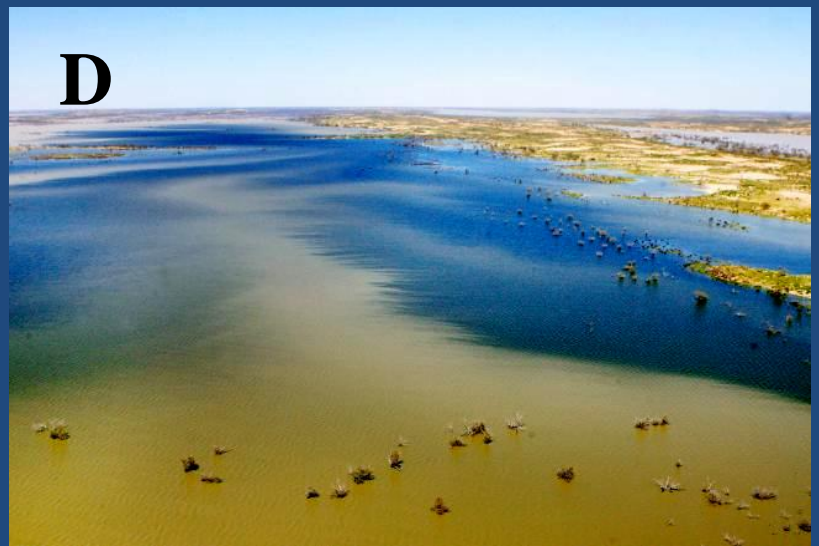

Dopasuj nazwy geograficzne do zdjęć.

Murray - Darling | Eyre | Dwunastu Apostołów | Uluru

Pytanie 19

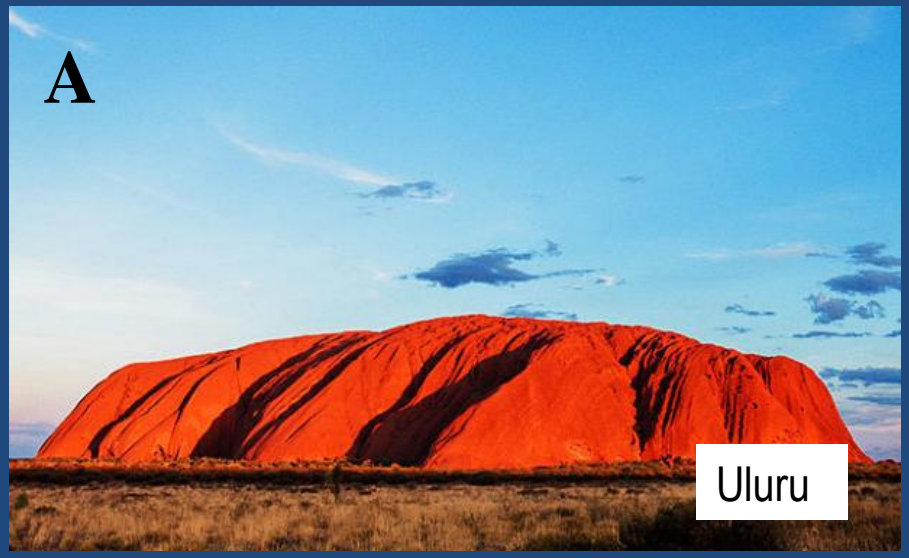

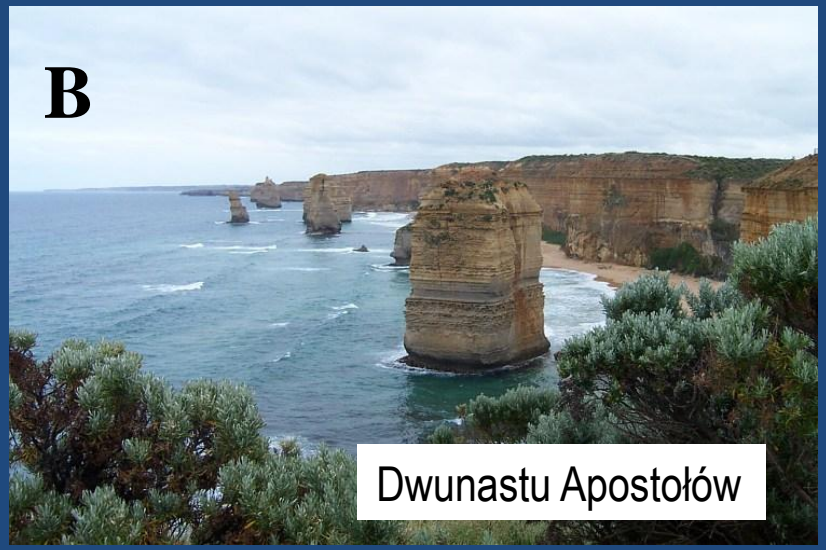

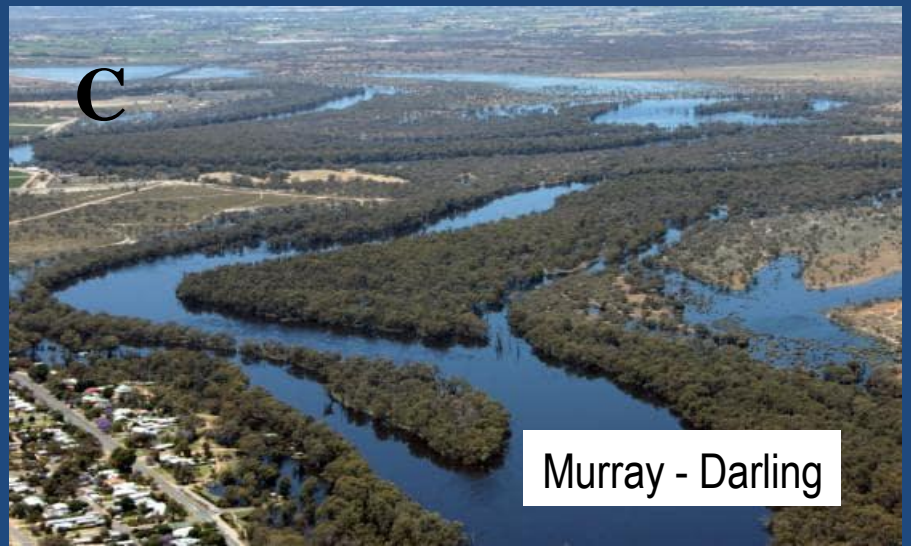

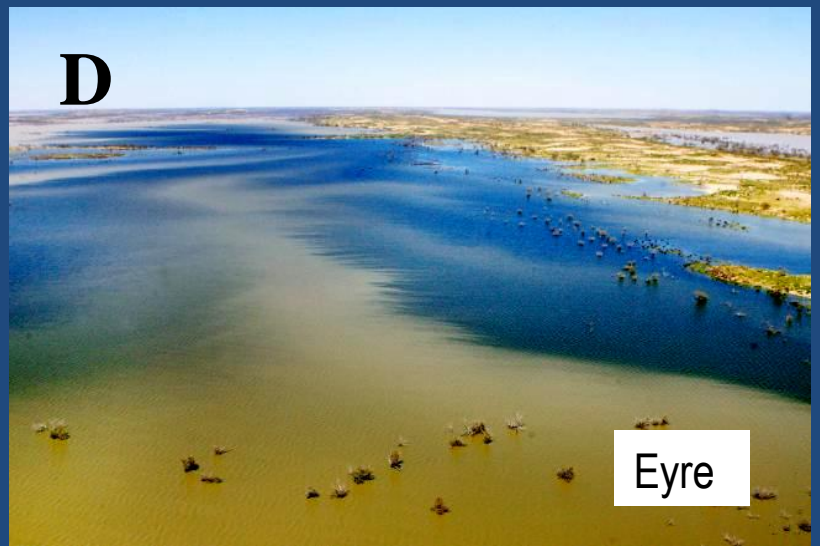

Dopasuj nazwy geograficzne do zdjęć.

Pytanie 20

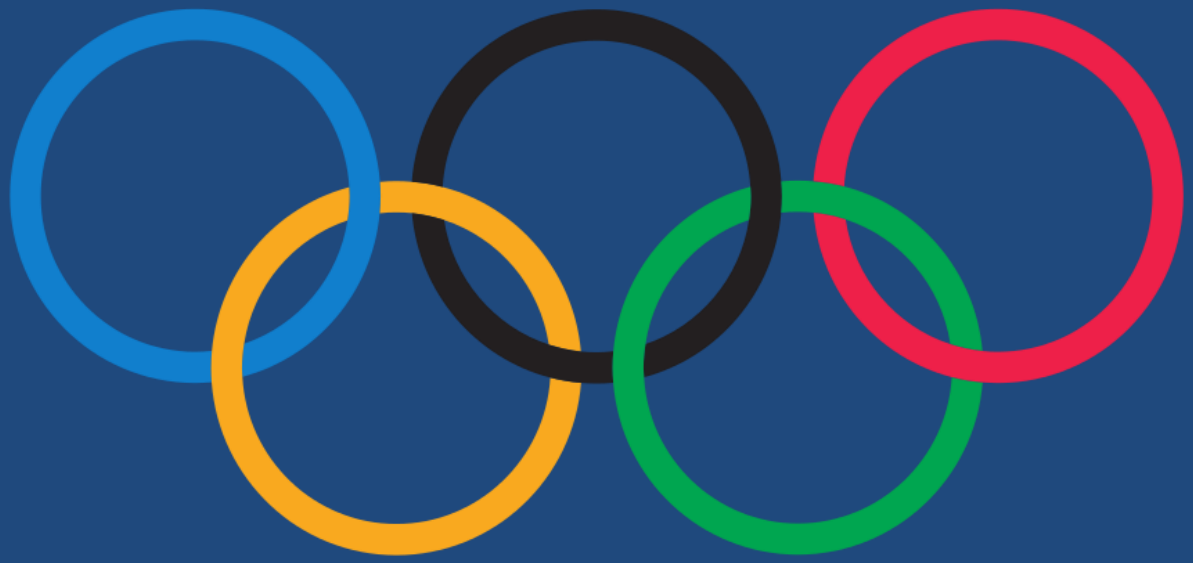

Ile razy w Australii odbyły się letnie igrzyska olimpijskie?

A. Jeden raz

B. Dwa razy

C. Trzy razy

D. Nigdy się nie odbyły

Pytanie 20

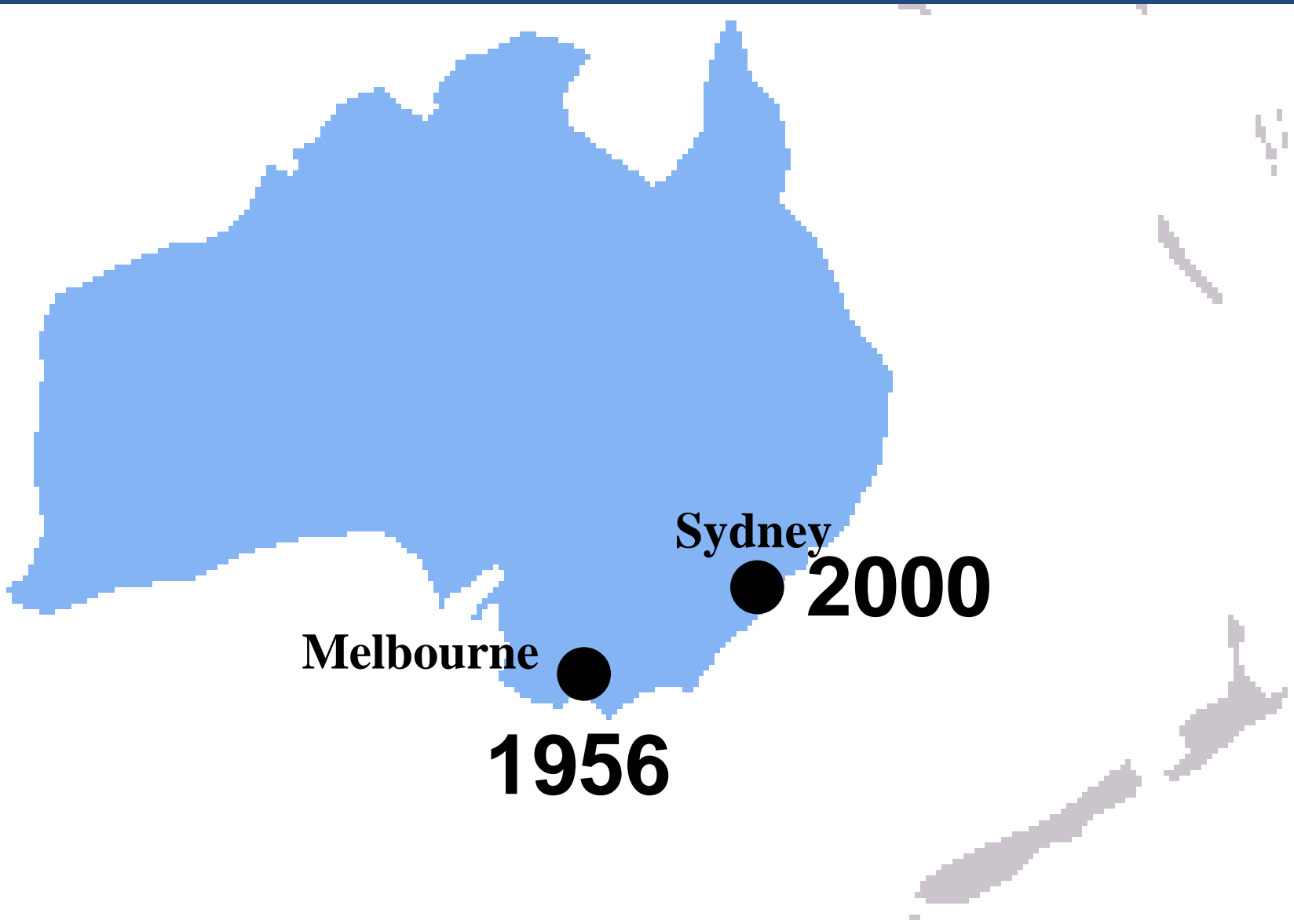

Letnie igrzyska olimpijskie odbyły się dwukrotnie w Australii

Pytanie 21

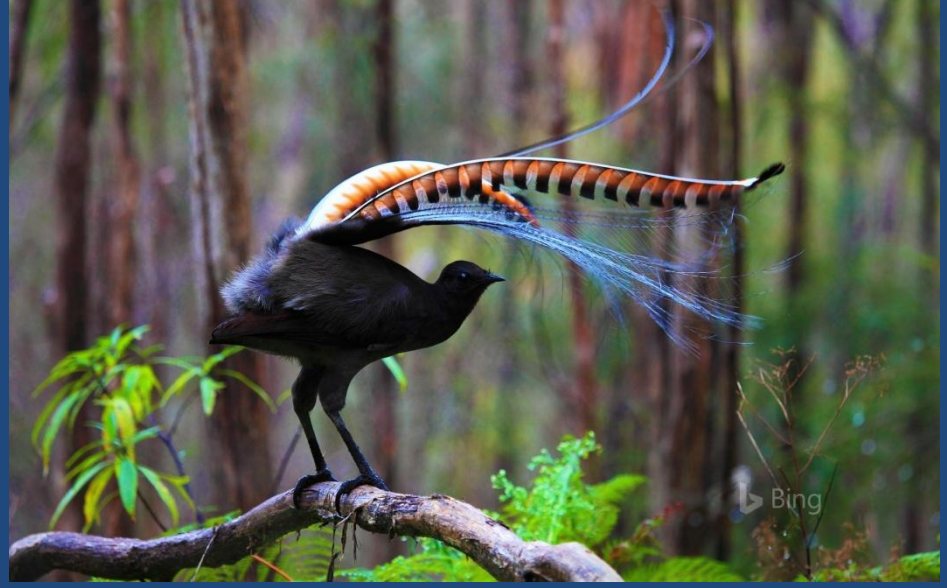

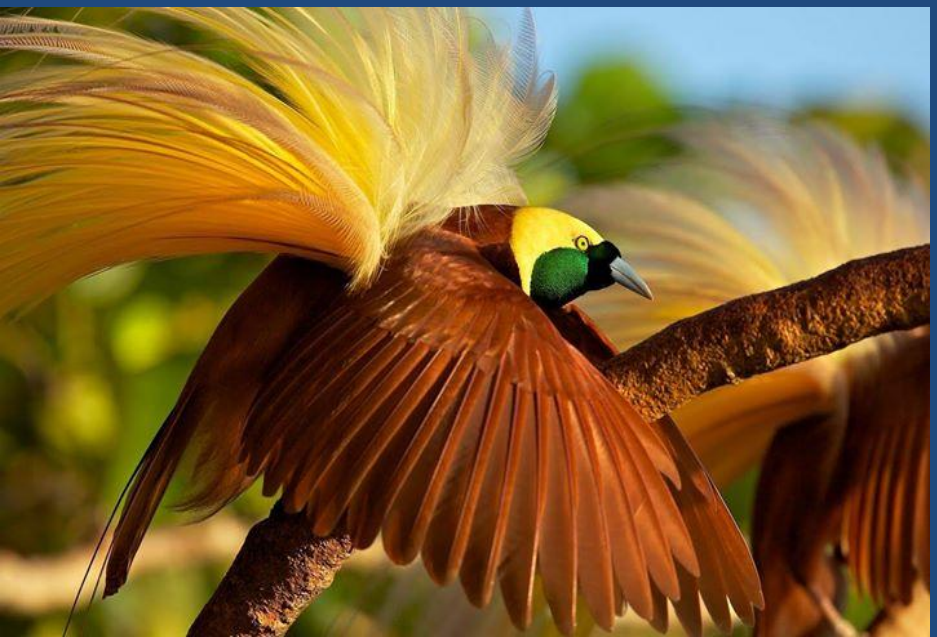

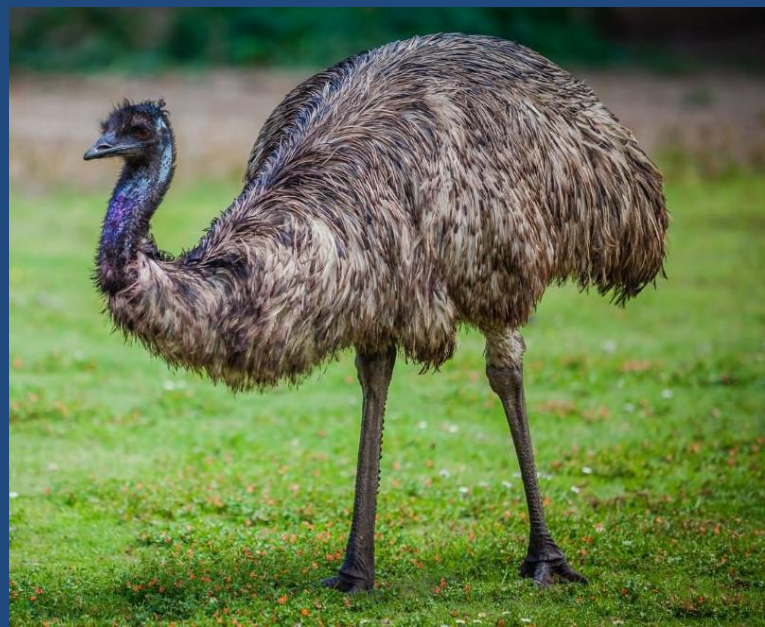

Nazwij ptaki widoczne na zdjęciach i powiedz, który z nich nie jest endemitem?

Pytanie 21

Nazwij ptaki widoczne na zdjęciach i powiedz, który z nich nie jest endemitem?

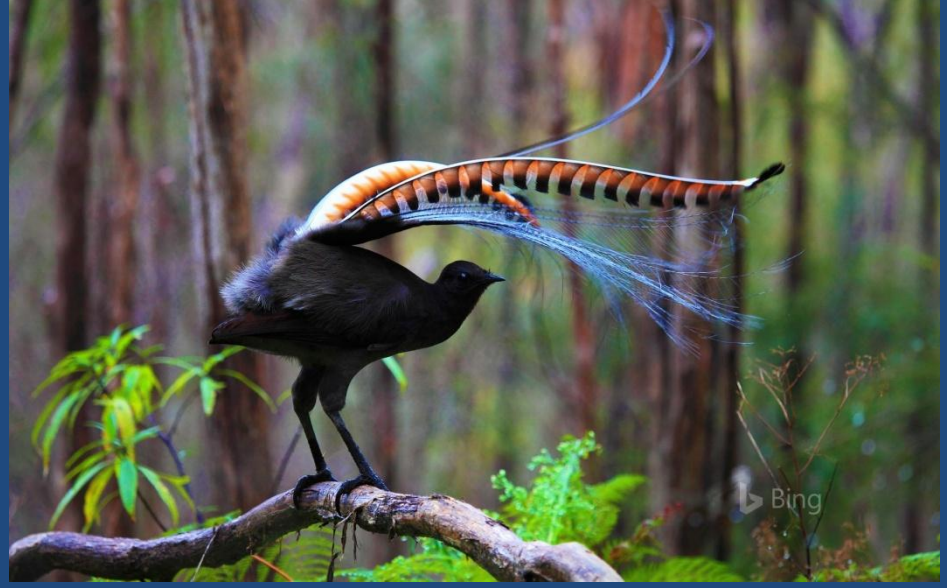

Lirogon

Ptak rajski

Emu

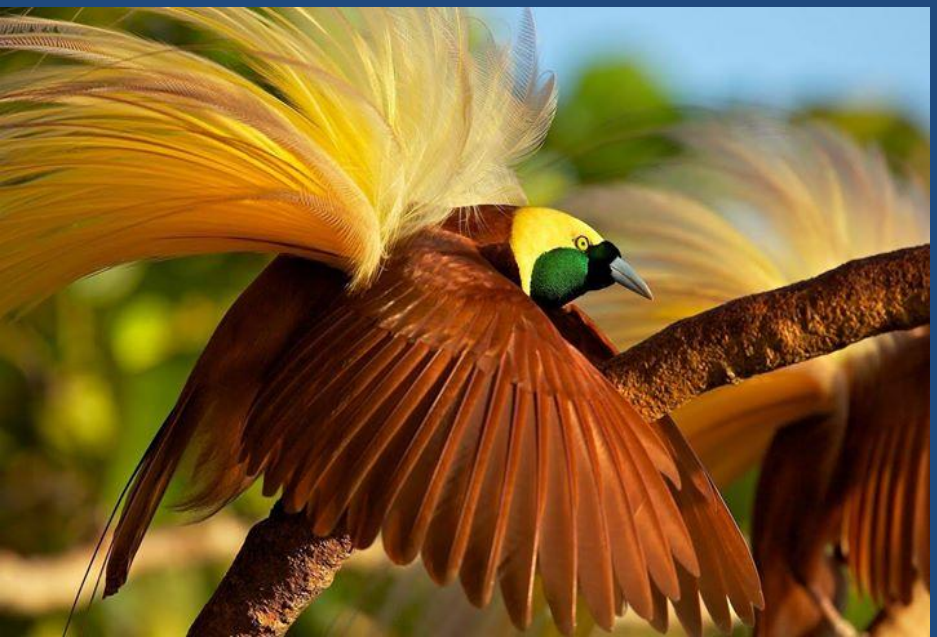

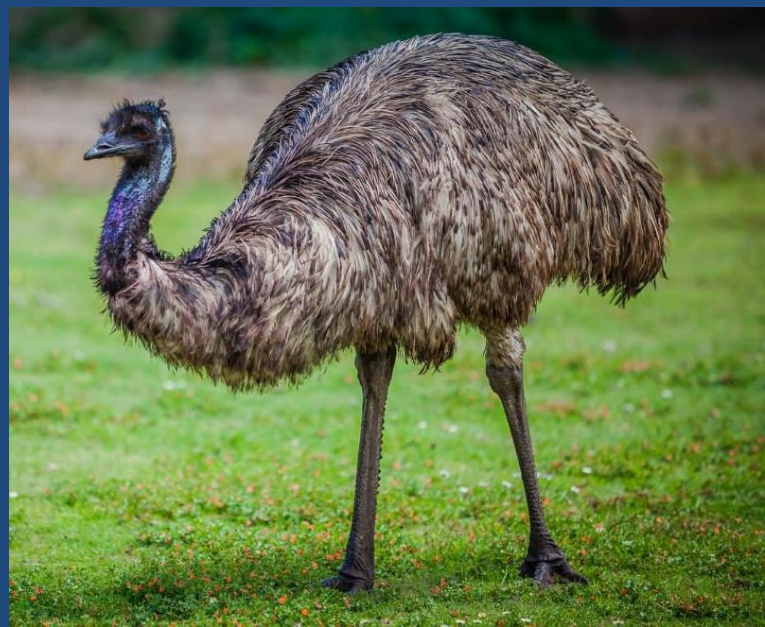

Dziękujemy

za udział w konkursie